Autor: Marzena Orlińska

TEST PRZED MATURĄ 2007

PRZYKŁADOWY ARKUSZ EGZAMINACYJNY Z MATEMATYKI

POZIOM ROZSZERZONY

Czas pracy 180 minut

Instrukcja dla zdającego

1. Sprawdź, czy arkusz egzaminacyjny zawiera 13 stron (zadania 1–12). Ewentualny brak zgłoś przewodniczącemu zespołu nadzorującego egzamin.
2. Odpowiedzi zapisz w miejscu na to przeznaczonym przy każdym zadaniu.
3. W rozwiązaniu zadań przedstaw tok rozumowania prowadzący do ostatecznego wyniku.
4. Pisz czytelnie. Używaj długopisu/pióra tylko z czarnym tuszem/atramentem.
5. Nie używaj korektora, a błędne zapisy wyraźnie przekreśl.
6. Pamiętaj, że zapisy w brudnopisie nie podlegają ocenie.
7. Podczas egzaminu możesz korzystać z zestawu wzorów matematycznych, cyrkla, linijki oraz kalkulatora.

Życzymy powodzenia!

Za rozwiązanie wszystkich zadań można otrzymać łącznie **50 punktów**

OPERON
WYDAWNICTWO PEDAGOGICZNE

Arkusz przygotowany przez Wydawnictwo Pedagogiczne OPERON na wzór oryginalnego arkusza maturalnego.

Więcej arkuszy znajdziesz na stronie: arkusze.pl

Zadanie 1. *(5 pkt)*

Dla jakich wartości parametru m funkcja $f(x) = (m-1)x^2 + (m-1)x + m$ przyjmuje tylko wartości dodatnie?

Więcej arkuszy znajdziesz na stronie: arkusze.pl

Zadanie 2. ***(3 pkt)***

Oblicz $\log_{2\sqrt[3]{16}} \frac{\sqrt{2}}{8}$.

Więcej arkuszy znajdziesz na stronie: arkusze.pl

Zadanie 3. *(3 pkt)*

Naszkicuj wykres funkcji $y = 2^{x-|x|}$. Dla jakich wartości parametru m równanie $2^{x-|x|} = m$ ma przynajmniej jedno rozwiązanie?

Więcej arkuszy znajdziesz na stronie: arkusze.pl

Zadanie 4. *(4 pkt)*

Współczynniki wielomianu trzeciego stopnia $W(x)$ tworzą rosnący ciąg geometryczny (licząc od współczynnika przy najwyższej potędze) o pierwszym wyrazie równym 1 i sumie równej 15. Wyznacz wzór tego wielomianu.

Więcej arkuszy znajdziesz na stronie: arkusze.pl

Zadanie 5. *(3 pkt)*

Wykaż, że liczba $a = \sqrt{29 - 12\sqrt{5}} - 2\sqrt{5}$ jest całkowita.

Więcej arkuszy znajdziesz na stronie: arkusze.pl

Zadanie 6. *(4 pkt)*

W urnie U_1 jest 5 kul białych i 7 czarnych, a w urnie U_2 są 4 białe i 8 czarnych. Rzucamy trzema monetami. Jeśli wyrzucimy dokładnie 2 orły – losujemy kulę z urny U_1, w pozostałych przypadkach – z U_2. Jakie jest prawdopodobieństwo, że w ten sposób wylosujemy kulę białą?

Więcej arkuszy znajdziesz na stronie: arkusze.pl

Zadanie 7. *(3 pkt)*

Oblicz granicę ciągu: $a_n = \dfrac{n^2}{4+8+12+...4n}$.

Więcej arkuszy znajdziesz na stronie: arkusze.pl

Zadanie 8. ***(3 pkt)***

Rozwiąż równanie: $ax + 5x = b$.

Więcej arkuszy znajdziesz na stronie: arkusze.pl

Zadanie 9. ***(5 pkt)***

Wykaż, że dwusieczna kąta wewnętrznego dowolnego trójkąta dzieli bok przeciwległy w stosunku pozostałych boków.

Więcej arkuszy znajdziesz na stronie: arkusze.pl

Zadanie 10. ***(6 pkt)***

Trójkąt o bokach długości $5, 8, 9$ obraca się dokoła najdłuższego boku. Oblicz objętość powstałej bryły.

Więcej arkuszy znajdziesz na stronie: arkusze.pl

Zadanie 11. *(7 pkt)*

W jakim punkcie $x \in (0,2)$ paraboli $y = -x^2 + 4$ należy poprowadzić styczną, aby trójkąt ograniczony tą styczną i dodatnimi półosiami osi współrzędnych miał najmniejsze pole?

Więcej arkuszy znajdziesz na stronie: arkusze.pl

Zadanie 12. ***(4 pkt)***

Wykaż, że jeśli α, β są różnymi kątami trójkąta spełniającymi warunek $\sin(\alpha - \beta) = \sin^2 \alpha - \sin^2 \beta$, to ten trójkąt jest prostokątny.

Więcej arkuszy znajdziesz na stronie: arkusze.pl