Centralna Komisja Egzaminacyjna

Arkusz zawiera informacje prawnie chronione do momentu rozpoczęcia egzaminu.

Układ graficzny © CKE 2010

WPISUJE ZDAJĄCY

KOD **PESEL**

Miejsce na naklejkę z kodem

EGZAMIN MATURALNY Z MATEMATYKI

POZIOM ROZSZERZONY

MAJ 2010

Czas pracy: 180 minut

1. Sprawdź, czy arkusz egzaminacyjny zawiera 24 strony (zadania 1–11). Ewentualny brak zgłoś przewodniczącemu zespołu nadzorującego egzamin.
2. Rozwiązania zadań i odpowiedzi wpisuj w miejscu na to przeznaczonym.
3. Pamiętaj, że pominięcie argumentacji lub istotnych obliczeń w rozwiązaniu zadania otwartego może spowodować, że za to rozwiązanie nie będziesz mógł dostać pełnej liczby punktów.
4. Pisz czytelnie i używaj tylko długopisu lub pióra z czarnym tuszem lub atramentem.
5. Nie używaj korektora, a błędne zapisy wyraźnie przekreśl.
6. Pamiętaj, że zapisy w brudnopisie nie będą oceniane.
7. Możesz korzystać z zestawu wzorów matematycznych, cyrkla i linijki oraz kalkulatora.
8. Na karcie odpowiedzi wpisz swój numer PESEL i przyklej naklejkę z kodem.
9. Nie wpisuj żadnych znaków w części przeznaczonej dla egzaminatora.

Liczba punktów do uzyskania: 50

MMA-R1_1P-102

Więcej arkuszy znajdziesz na stronie: arkusze.pl

Zadanie 1. *(4 pkt)*

Rozwiąż nierówność $|2x+4|+|x-1|\le 6$.

Więcej arkuszy znajdziesz na stronie: arkusze.pl

Więcej arkuszy znajdziesz na stronie: arkusze.pl

Wypełnia egzaminator	**Nr zadania**	**1.**
	Maks. liczba pkt	**4**
	Uzyskana liczba pkt	

Zadanie 2. *(4 pkt)*

Wyznacz wszystkie rozwiązania równania $2\cos^2 x - 5\sin x - 4 = 0$ należące do przedziału $\langle 0, 2\pi \rangle$.

Więcej arkuszy znajdziesz na stronie: arkusze.pl

Więcej arkuszy znajdziesz na stronie: arkusze.pl

Wypełnia egzaminator	**Nr zadania**	**2.**
	Maks. liczba pkt	**4**
	Uzyskana liczba pkt	

Zadanie 3. *(4 pkt)*

Bok kwadratu $ABCD$ ma długość 1. Na bokach BC i CD wybrano odpowiednio punkty E i F umieszczone tak, by $|CE| = 2|DF|$. Oblicz wartość $x = |DF|$, dla której pole trójkąta AEF jest najmniejsze.

Więcej arkuszy znajdziesz na stronie: arkusze.pl

Więcej arkuszy znajdziesz na stronie: arkusze.pl

Wypełnia egzaminator	**Nr zadania**	**3.**
	Maks. liczba pkt	**4**
	Uzyskana liczba pkt	

Zadanie 4. *(4 pkt)*

Wyznacz wartości a i b współczynników wielomianu $W(x) = x^3 + ax^2 + bx + 1$ wiedząc, że $W(2) = 7$ oraz, że reszta z dzielenia $W(x)$ przez $(x-3)$ jest równa 10.

Więcej arkuszy znajdziesz na stronie: arkusze.pl

Więcej arkuszy znajdziesz na stronie: arkusze.pl

Wypełnia egzaminator	**Nr zadania**	**4.**
	Maks. liczba pkt	**4**
	Uzyskana liczba pkt	

Zadanie 5. *(5 pkt)*

O liczbach a, b, c wiemy, że ciąg (a, b, c) jest arytmetyczny i $a+c=10$, zaś ciąg $(a+1, b+4, c+19)$ jest geometryczny. Wyznacz te liczby.

Więcej arkuszy znajdziesz na stronie: arkusze.pl

Więcej arkuszy znajdziesz na stronie: arkusze.pl

Wypełnia egzaminator	**Nr zadania**	**5.**
	Maks. liczba pkt	**5**
	Uzyskana liczba pkt	

Zadanie 6. *(5 pkt)*

Wyznacz wszystkie wartości parametru m, dla których równanie $x^2 + mx + 2 = 0$ ma dwa różne pierwiastki rzeczywiste takie, że suma ich kwadratów jest większa od $2m^2 - 13$.

Więcej arkuszy znajdziesz na stronie: arkusze.pl

Więcej arkuszy znajdziesz na stronie: arkusze.pl

Wypełnia egzaminator	**Nr zadania**	**6.**
	Maks. liczba pkt	**5**
	Uzyskana liczba pkt	

Zadanie 7. *(6 pkt)*

Punkt $A=(-2,5)$ jest jednym z wierzchołków trójkąta równoramiennego ABC, w którym $|AC|=|BC|$. Pole tego trójkąta jest równe 15. Bok BC jest zawarty w prostej o równaniu $y=x+1$. Oblicz współrzędne wierzchołka C.

Więcej arkuszy znajdziesz na stronie: arkusze.pl

Więcej arkuszy znajdziesz na stronie: arkusze.pl

Wypełnia egzaminator	**Nr zadania**	**7.**
	Maks. liczba pkt	**6**
	Uzyskana liczba pkt	

Zadanie 8.

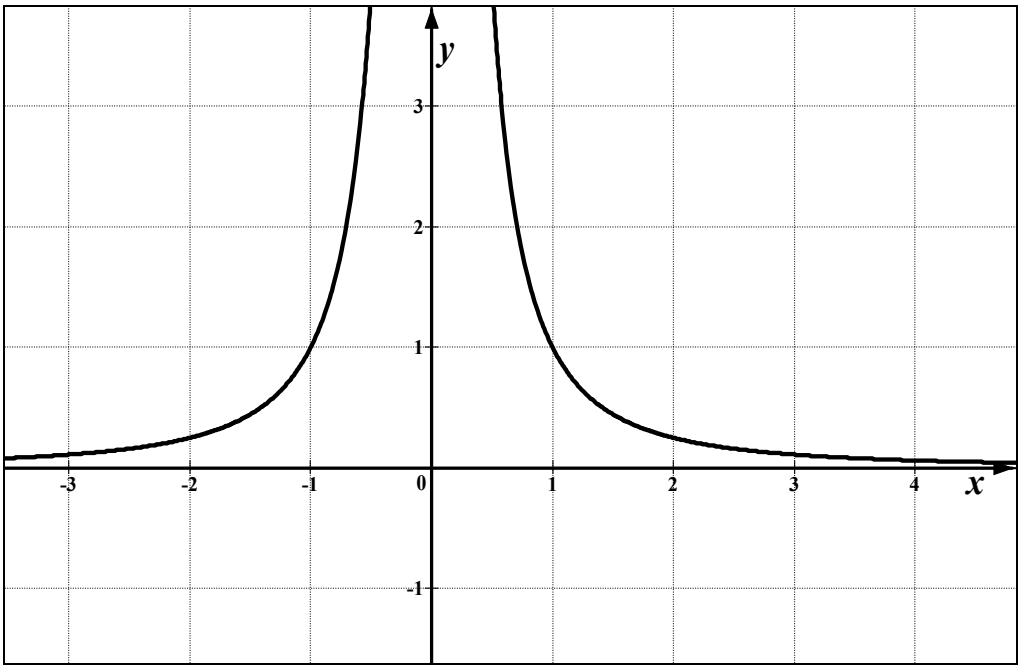

(5 pkt)

Rysunek przedstawia fragment wykresu funkcji $f(x)=\frac{1}{x^2}$. Przeprowadzono prostą równoległą do osi Ox, która przecięła wykres tej funkcji w punktach A i B. Niech $C=(3,-1)$. Wykaż, że pole trójkąta ABC jest większe lub równe 2.

Więcej arkuszy znajdziesz na stronie: arkusze.pl

Więcej arkuszy znajdziesz na stronie: arkusze.pl

Wypełnia egzaminator	**Nr zadania**	**8.**
	Maks. liczba pkt	**5**
	Uzyskana liczba pkt	

Zadanie 9.

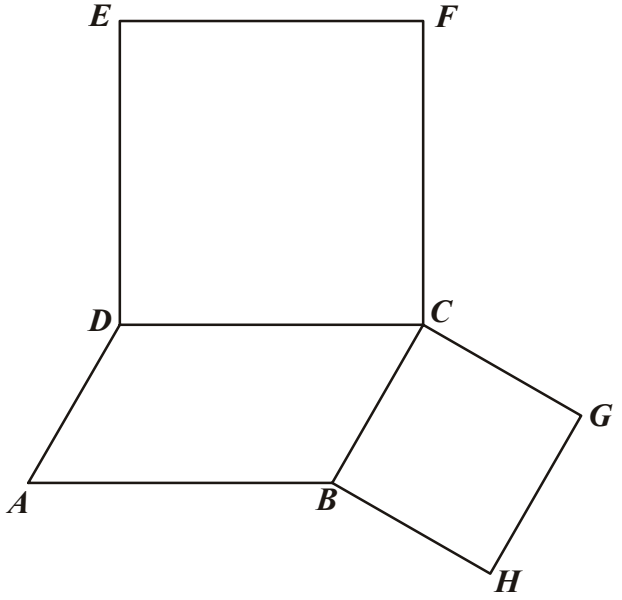

(4 pkt)

Na bokach *BC* i *CD* równoległoboku *ABCD* zbudowano kwadraty *CDEF* i *BCGH* (zobacz rysunek). Udowodnij, że $|AC| = |FG|$.

Więcej arkuszy znajdziesz na stronie: arkusze.pl

Więcej arkuszy znajdziesz na stronie: arkusze.pl

Wypełnia egzaminator	**Nr zadania**	**9.**
	Maks. liczba pkt	**4**
	Uzyskana liczba pkt	

Zadanie 10. *(4 pkt)*

Oblicz prawdopodobieństwo tego, że w trzech rzutach symetryczną sześcienną kostką do gry suma kwadratów liczb uzyskanych oczek będzie podzielna przez 3.

Więcej arkuszy znajdziesz na stronie: arkusze.pl

Więcej arkuszy znajdziesz na stronie: arkusze.pl

Wypełnia egzaminator	**Nr zadania**	**10.**
	Maks. liczba pkt	**4**
	Uzyskana liczba pkt	

Zadanie 11. *(5 pkt)*

W ostrosłupie prawidłowym trójkątnym krawędź podstawy ma długość a. Ściany boczne są trójkątami ostrokątnymi. Miara kąta między sąsiednimi ścianami bocznymi jest równa 2α. Wyznacz objętość tego ostrosłupa.

Więcej arkuszy znajdziesz na stronie: arkusze.pl

Więcej arkuszy znajdziesz na stronie: arkusze.pl

Wypełnia egzaminator	**Nr zadania**	**11.**
	Maks. liczba pkt	**5**
	Uzyskana liczba pkt	

BRUDNOPIS

Więcej arkuszy znajdziesz na stronie: arkusze.pl