CENTRALNA KOMISJA EGZAMINACYJNA

Arkusz zawiera informacje prawnie chronione do momentu rozpoczęcia egzaminu.

Układ graficzny © CKE 2013

UZUPEŁNIA ZDAJĄCY

KOD **PESEL**

miejsce na naklejkę

Więcej arkuszy znajdziesz na stronie: arkusze.pl

EGZAMIN MATURALNY Z MATEMATYKI

POZIOM ROZSZERZONY

Instrukcja dla zdającego

1. Sprawdź, czy arkusz egzaminacyjny zawiera 22 strony (zadania 1–12). Ewentualny brak zgłoś przewodniczącemu zespołu nadzorującego egzamin.
2. Rozwiązania zadań i odpowiedzi wpisuj w miejscu na to przeznaczonym.
3. Pamiętaj, że pominięcie argumentacji lub istotnych obliczeń w rozwiązaniu zadania otwartego może spowodować, że za to rozwiązanie nie otrzymasz pełnej liczby punktów.
4. Pisz czytelnie i używaj tylko długopisu lub pióra z czarnym tuszem lub atramentem.
5. Nie używaj korektora, a błędne zapisy wyraźnie przekreśl.
6. Pamiętaj, że zapisy w brudnopisie nie będą oceniane.
7. Możesz korzystać z zestawu wzorów matematycznych, cyrkla i linijki oraz kalkulatora prostego.
8. Na tej stronie oraz na karcie odpowiedzi wpisz swój numer PESEL i przyklej naklejkę z kodem.
9. Nie wpisuj żadnych znaków w części przeznaczonej dla egzaminatora.

UZUPEŁNIA ZESPÓŁ NADZORUJĄCY

Uprawnienia zdającego do:

- ☐ dostosowania kryteriów oceniania
- ☐ nieprzenoszenia zaznaczeń na kartę

7 MAJA 2020

Godzina rozpoczęcia: 9:00

Czas pracy: 180 minut

Liczba punktów do uzyskania: 50

MMA-R1_1P-202

Zadanie 1. *(4 pkt)*

Rozwiąż nierówność $\left(\frac{1}{x}-1\right)^{-1} \leq 1$.

Odpowiedź: ..... .

Więcej arkuszy znajdziesz na stronie: arkusze.pl

Zadanie 2. *(3 pkt)*

Wyznacz wszystkie wartości parametru a, dla których równanie $|x-5| = (a-1)^2 - 4$ ma dwa różne rozwiązania dodatnie.

Odpowiedź: ..... .

Wypełnia egzaminator	Nr zadania	1.	2.
	Maks. liczba pkt	4	3
	Uzyskana liczba pkt		

Więcej arkuszy znajdziesz na stronie: arkusze.pl

Zadanie 3. *(3 pkt)*

Liczby dodatnie a i b spełniają równość $a^2 + 2a = 4b^2 + 4b$. Wykaż, że $a = 2b$.

Więcej arkuszy znajdziesz na stronie: arkusze.pl

Zadanie 4.

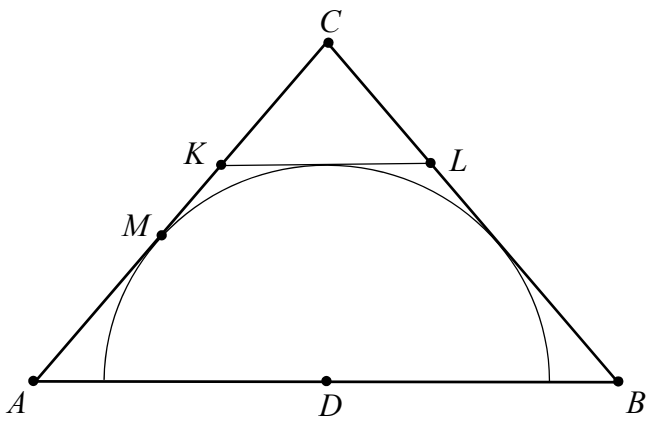

(3 pkt)

Dany jest trójkąt równoramienny ABC, w którym $|AC| = |BC| = 6$, a punkt D jest środkiem podstawy AB. Okrąg o środku D jest styczny do prostej AC w punkcie M. Punkt K leży na boku AC, punkt L leży na boku BC, odcinek KL jest styczny do rozważanego okręgu oraz $|KC| = |LC| = 2$ (zobacz rysunek).

Wykaż, że $\frac{|AM|}{|MC|} = \frac{4}{5}$.

Wypełnia egzaminator	Nr zadania	3.	4.
	Maks. liczba pkt	3	3
	Uzyskana liczba pkt		

Więcej arkuszy znajdziesz na stronie: arkusze.pl

Zadanie 5. *(5 pkt)*

W trzywyrazowym ciągu geometrycznym (a_1, a_2, a_3) spełniona jest równość $a_1 + a_2 + a_3 = \frac{21}{4}$.

Wyrazy a_1, a_2, a_3 są – odpowiednio – czwartym, drugim i pierwszym wyrazem rosnącego ciągu arytmetycznego. Oblicz a_1.

Więcej arkuszy znajdziesz na stronie: arkusze.pl

Więcej arkuszy znajdziesz na stronie: arkusze.pl

Odpowiedź: ..... .

Wypełnia egzaminator	Nr zadania	5.
	Maks. liczba pkt	5
	Uzyskana liczba pkt	

Zadanie 6. *(4 pkt)*

Rozwiąż równanie $3\cos 2x + 10\cos^2 x = 24\sin x - 3$ dla $x \in \langle 0, 2\pi \rangle$.

Więcej arkuszy znajdziesz na stronie: arkusze.pl

Więcej arkuszy znajdziesz na stronie: arkusze.pl

Odpowiedź: ..... .

Wypełnia egzaminator	Nr zadania	6.
	Maks. liczba pkt	4
	Uzyskana liczba pkt	

Zadanie 7. *(4 pkt)*

Dane jest równanie kwadratowe $x^2-(3m+2)x+2m^2+7m-15=0$ z niewiadomą x. Wyznacz wszystkie wartości parametru *m*, dla których różne rozwiązania x_1 i x_2 tego równania istnieją i spełniają warunek

$$2x_1^2+5x_1x_2+2x_2^2=2\,.$$

Więcej arkuszy znajdziesz na stronie: arkusze.pl

Więcej arkuszy znajdziesz na stronie: arkusze.pl

Odpowiedź: ..... .

Wypełnia egzaminator	Nr zadania	7.
	Maks. liczba pkt	4
	Uzyskana liczba pkt	

Zadanie 8.

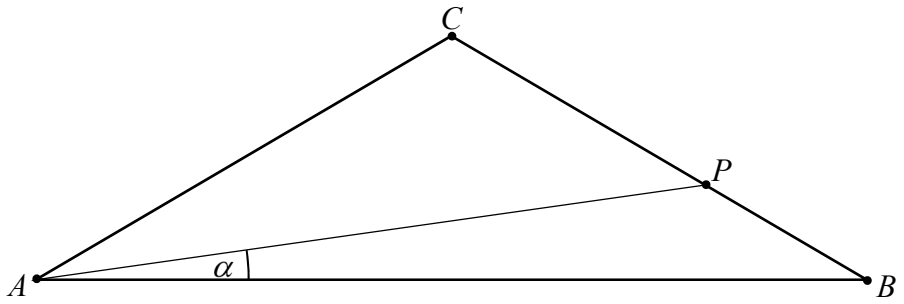

(4 pkt)

W trójkącie równoramiennym ABC: $|AC| = |BC| = 10$, a miara kąta ABC jest równa $30°$. Na boku BC wybrano punkt P, taki, że $\frac{|BP|}{|PC|} = \frac{2}{3}$. Oblicz sinus kąta α (zobacz rysunek).

Więcej arkuszy znajdziesz na stronie: arkusze.pl

Więcej arkuszy znajdziesz na stronie: arkusze.pl

Odpowiedź: ..... .

Wypełnia egzaminator	Nr zadania	8.
	Maks. liczba pkt	4
	Uzyskana liczba pkt	

Zadanie 9. *(5 pkt)*

Prosta o równaniu $x+y-10=0$ przecina okrąg o równaniu $x^2+y^2-8x-6y+8=0$ w punktach K i L. Punkt S jest środkiem cięciwy KL. Wyznacz równanie obrazu tego okręgu w jednokładności o środku S i skali $k=-3$.

Więcej arkuszy znajdziesz na stronie: arkusze.pl

Więcej arkuszy znajdziesz na stronie: arkusze.pl

Odpowiedź: ..... .

Wypełnia egzaminator	Nr zadania	9.
	Maks. liczba pkt	5
	Uzyskana liczba pkt	

Zadanie 10.

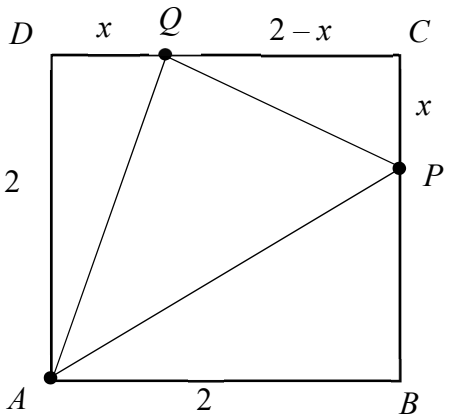

(5 pkt)

Dany jest kwadrat $ABCD$ o boku długości 2. Na bokach BC i CD tego kwadratu wybrano – odpowiednio – punkty P i Q, takie, że długość odcinka $|PC| = |QD| = x$ (zobacz rysunek). Wyznacz tę wartość x, dla której pole trójkąta APQ osiąga wartość najmniejszą. Oblicz to najmniejsze pole.

Więcej arkuszy znajdziesz na stronie: arkusze.pl

Więcej arkuszy znajdziesz na stronie: arkusze.pl

Odpowiedź: ..... .

Wypełnia egzaminator	Nr zadania	10.
	Maks. liczba pkt	5
	Uzyskana liczba pkt	

Zadanie 11. *(4 pkt)*

Oblicz, ile jest wszystkich siedmiocyfrowych liczb naturalnych, w których zapisie dziesiętnym występują dokładnie trzy cyfry 1 i dokładnie dwie cyfry 2.

Więcej arkuszy znajdziesz na stronie: arkusze.pl

Więcej arkuszy znajdziesz na stronie: arkusze.pl

Odpowiedź: ..... .

Wypełnia egzaminator	Nr zadania	11.
	Maks. liczba pkt	4
	Uzyskana liczba pkt	

Zadanie 12. *(6 pkt)*

Podstawą ostrosłupa czworokątnego $ABCDS$ jest trapez $ABCD$ $(AB \parallel CD)$. Ramiona tego trapezu mają długości $|AD| = 10$ i $|BC| = 16$, a miara kąta ABC jest równa $30°$. Każda ściana boczna tego ostrosłupa tworzy z płaszczyzną podstawy kąt α, taki, że $\operatorname{tg}\alpha = \frac{9}{2}$. Oblicz objętość tego ostrosłupa.

Więcej arkuszy znajdziesz na stronie: arkusze.pl

Więcej arkuszy znajdziesz na stronie: arkusze.pl

Odpowiedź: ..... .

Wypełnia egzaminator	Nr zadania	12.
	Maks. liczba pkt	6
	Uzyskana liczba pkt	

BRUDNOPIS *(nie podlega ocenie)*

Więcej arkuszy znajdziesz na stronie: arkusze.pl

Więcej arkuszy znajdziesz na stronie: arkusze.pl

Więcej arkuszy znajdziesz na stronie: arkusze.pl