CENTRALNA KOMISJA EGZAMINACYJNA

Arkusz zawiera informacje prawnie chronione do momentu rozpoczęcia egzaminu.

**WYPEŁNIA ZDAJĄCY**

KOD

PESEL

*Miejsce na naklejkę.*
*Sprawdź, czy kod na naklejce to* **M-100**.
*Jeżeli tak – przyklej naklejkę.*
*Jeżeli nie – zgłoś to nauczycielowi.*

# Egzamin maturalny *Formuła 2023*

# MATEMATYKA

## Poziom rozszerzony

**TEST DIAGNOSTYCZNY**

*Symbol arkusza*
MMAP-R0-**100**-2412

**WYPEŁNIA ZESPÓŁ NADZORUJĄCY**

Uprawnienia zdającego do:

☐ dostosowania zasad oceniania.

DATA: **12 grudnia 2024 r.**

GODZINA ROZPOCZĘCIA: **9:00**

CZAS TRWANIA: **180 minut**

LICZBA PUNKTÓW DO UZYSKANIA: **50**

**Przed rozpoczęciem pracy z arkuszem egzaminacyjnym**

1. Sprawdź, czy nauczyciel przekazał Ci **właściwy arkusz egzaminacyjny**, tj. arkusz we **właściwej formule**, z **właściwego przedmiotu** na **właściwym poziomie**.
2. Jeżeli przekazano Ci **niewłaściwy** arkusz – natychmiast zgłoś to nauczycielowi. Nie rozrywaj banderol.
3. Jeżeli przekazano Ci **właściwy** arkusz – rozerwij banderole po otrzymaniu takiego polecenia od nauczyciela. Zapoznaj się z instrukcją na stronie 2.

Więcej arkuszy znajdziesz na stronie: arkusze.pl

Układ graficzny
© CKE 2022

Więcej arkuszy znajdziesz na stronie: arkusze.pl

## Instrukcja dla zdającego

1. Sprawdź, czy arkusz egzaminacyjny zawiera 30 stron (zadania 1–13). Ewentualny brak zgłoś przewodniczącemu zespołu nadzorującego egzamin.
2. Na pierwszej stronie arkusza oraz na karcie odpowiedzi wpisz swój numer PESEL i przyklej naklejkę z kodem.
3. Pamiętaj, że pominięcie argumentacji lub istotnych obliczeń w rozwiązaniu zadania może spowodować, że za to rozwiązanie nie otrzymasz pełnej liczby punktów.
4. Rozwiązania zadań i odpowiedzi wpisuj w miejscu na to przeznaczonym.
5. Pisz czytelnie i używaj tylko długopisu lub pióra z czarnym tuszem lub atramentem.
6. Nie używaj korektora, a błędne zapisy wyraźnie przekreśl.
7. Nie wpisuj żadnych znaków w tabelkach przeznaczonych dla egzaminatora. Tabelki umieszczone są na marginesie przy każdym zadaniu.
8. Pamiętaj, że zapisy w brudnopisie nie będą oceniane.
9. Możesz korzystać z *Wybranych wzorów matematycznych*, cyrkla i linijki oraz z kalkulatora prostego. Upewnij się, czy przekazano Ci broszurę z okładką taką jak widoczna poniżej.

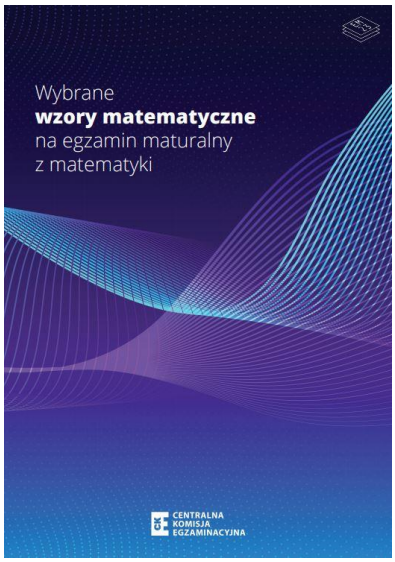

Więcej arkuszy znajdziesz na stronie: arkusze.pl

**Zadania egzaminacyjne są wydrukowane na następnych stronach.**

## Zadanie 1. (0–2)

Ładunek elektryczny zgromadzony w kondensatorze można opisać zależnością

$$Q(t) = Q_0 \cdot \beta^{-t} \quad \text{dla} \quad t \geq 0$$

gdzie:

$Q_0$ – ładunek elektryczny zgromadzony w kondensatorze w chwili początkowej ($t = 0$) wyrażony w milikulombach

$Q$ – ładunek elektryczny zgromadzony w kondensatorze w chwili $t$ (licząc od chwili początkowej) wyrażony w milikulombach

$\beta$ – stała dodatnia

$t$ – czas wyrażony w sekundach.

Wiadomo, że w chwili $t = 4$ s w kondensatorze był zgromadzony ładunek $2$ milikulombów, a w chwili $t = 6$ s – ładunek $18$ milikulombów.

1.
0–1–2

**Oblicz, ile milikulombów ładunku było zgromadzone w tym kondensatorze w chwili $t = 5$ s. Zapisz obliczenia.**

Więcej arkuszy znajdziesz na stronie: arkusze.pl

## Zadanie 2. (0–2)

Okrąg $\mathcal{O}$ jest styczny do boków $AC$ i $BC$ trójkąta $ABC$ oraz przecina bok $AB$ tego trójkąta w punktach $M$ oraz $N$, przy czym $0 < |AM| < |AN| < |AB|$.

**Wykaż, że jeśli $|AM| = |BN|$, to trójkąt $ABC$ jest równoramienny.**

| 2. |
|---|
| 0–1–2 |
| |

Więcej arkuszy znajdziesz na stronie: arkusze.pl

## Zadanie 3. (0–3)

Iloczyn długości średnicy podstawy walca i wysokości walca jest równy $12\sqrt{3}$.

Pole powierzchni całkowitej tego walca jest równe $12\pi\left(\sqrt{3}+1\right)$.

3.
0–1–2–3

**Oblicz objętość tego walca. Zapisz obliczenia.**

Więcej arkuszy znajdziesz na stronie: arkusze.pl

## Zadanie 4. (0–3)

| 4. |
|---|
| 0–1–2–3 |
| |

**Wykaż, że**

$$\frac{1}{\log_2 35 + 1} + \frac{1}{\log_7 140 - \log_7 2} + \frac{1}{\log_5 7 + \log_5 2 + 1} = 1$$

Więcej arkuszy znajdziesz na stronie: arkusze.pl

## Zadanie 5. (0–3)

W pewnej lokalnej społeczności $35\%$ osób ma wyższe wykształcenie. W tej społeczności językiem niemieckim dobrze włada $70\%$ osób mających wyższe wykształcenie i $40\%$ osób bez wyższego wykształcenia.
Spośród członków tej społeczności wybieramy losowo jedną osobę.

5.
0–1–2–3

**Oblicz prawdopodobieństwo zdarzenia polegającego na tym, że wybierzemy osobę z wyższym wykształceniem, jeżeli wiadomo, że ta osoba dobrze włada językiem niemieckim. Wynik zapisz w postaci ułamka dziesiętnego w zaokrągleniu do części setnych. Zapisz obliczenia.**

Więcej arkuszy znajdziesz na stronie: arkusze.pl

Więcej arkuszy znajdziesz na stronie: arkusze.pl

**Kolejne zadania egzaminacyjne są wydrukowane na następnych stronach.**

6.
0–1–2–3–4

## Zadanie 6. (0–4)

**Rozwiąż równanie**

$$|4x-8|+|x-2|=|2-x|+|x+2|+4$$

**Zapisz obliczenia.**

Więcej arkuszy znajdziesz na stronie: arkusze.pl

Więcej arkuszy znajdziesz na stronie: arkusze.pl

## Zadanie 7. (0–4)

W kartezjańskim układzie współrzędnych $(x, y)$ dane są:
okrąg o równaniu $(x+1)^2 + (y-3)^2 = 50$ i punkty $A = (6, 4)$ oraz $B = (-6, 8)$.
Punkt $C$ leży na tym okręgu i $|AC| = |BC|$.

7.
0–1–2–3–4

**Oblicz współrzędne punktu $C$. Rozważ wszystkie przypadki. Zapisz obliczenia.**

Więcej arkuszy znajdziesz na stronie: arkusze.pl

Więcej arkuszy znajdziesz na stronie: arkusze.pl

8.
0–1–2–3–4

## Zadanie 8. (0–4)

**Oblicz granicę**

$$\lim_{n\to+\infty} \frac{1+3+5+7+\ \dots\ +(2n+1)}{\binom{n}{2}}$$

**gdzie $1+3+5+7+\ \dots\ +(2n+1)$ jest sumą kolejnych liczb naturalnych nieparzystych. Zapisz obliczenia.**

Więcej arkuszy znajdziesz na stronie: arkusze.pl

Więcej arkuszy znajdziesz na stronie: arkusze.pl

9.
0–1–2–3–4

## Zadanie 9. (0–4)

**Rozwiąż równanie**

$$\sin^4 x = \sin x \cdot \cos x - \cos^4 x$$

**w zbiorze** $[-\pi, 2\pi]$**. Zapisz obliczenia.**

Więcej arkuszy znajdziesz na stronie: arkusze.pl

Więcej arkuszy znajdziesz na stronie: arkusze.pl

## Zadanie 10. (0–5)

Trzeci i piąty wyraz malejącego ciągu arytmetycznego $(a_n)$, określonego dla każdej liczby naturalnej $n \geq 1$, spełniają warunek $a_3 + a_5 = 10$.

Trzywyrazowy ciąg $(2a_1 + 4, a_4 - 1, -\frac{1}{8}a_7)$ jest geometryczny.

| 10. |
|---|
| 0–1–2–3–4–5 |
| |

**Oblicz wyrazy tego ciągu geometrycznego. Zapisz obliczenia.**

Więcej arkuszy znajdziesz na stronie: arkusze.pl

Więcej arkuszy znajdziesz na stronie: arkusze.pl

## Zadanie 11. (0–5)

Funkcja kwadratowa $f$ zmiennej rzeczywistej $x$ jest określona wzorem

$$f(x) = x^2 - 3x - m^2 + m + 3$$

11.
0–1–2–3–4–5

**Wyznacz wszystkie wartości parametru $m$, dla których funkcja $f$ ma dwa różne miejsca zerowe $x_1$, $x_2$ spełniające warunek $|x_1^2 - x_2^2| \leq 12$. Zapisz obliczenia.**

Więcej arkuszy znajdziesz na stronie: arkusze.pl

Więcej arkuszy znajdziesz na stronie: arkusze.pl

## Zadanie 12.

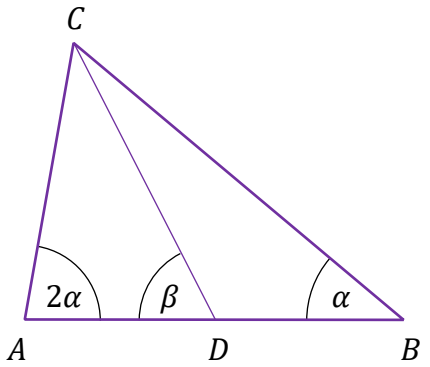

(0–5)

W trójkącie ostrokątnym $ABC$ miara kąta $BAC$ jest dwa razy większa od miary kąta $ABC$. Punkt $D$ jest środkiem boku $AB$. Niech $\alpha$ oznacza miarę kąta $ABC$, natomiast $\beta$ – miarę kąta $ADC$ (zobacz rysunek).

12.
0–1–2–3–4–5

**Oblicz $\frac{\operatorname{tg}\beta}{\sin(2\alpha)}$. Zapisz obliczenia.**

Więcej arkuszy znajdziesz na stronie: arkusze.pl

Więcej arkuszy znajdziesz na stronie: arkusze.pl

Więcej arkuszy znajdziesz na stronie: arkusze.pl

## Zadanie 13.

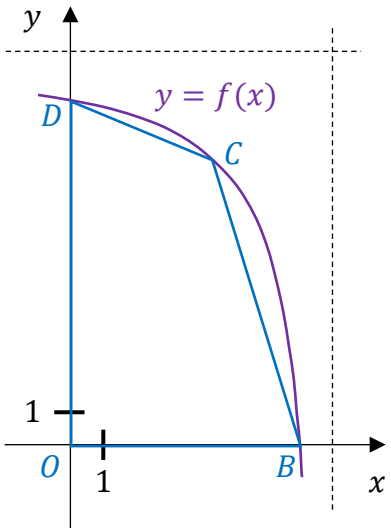

Funkcja $f$ jest określona wzorem $f(x) = \frac{12x-84}{x-8}$ dla każdego $x \in (-\infty, 8)$.

W kartezjańskim układzie współrzędnych $(x, y)$ rozważamy wszystkie czworokąty $OBCD$, w których:

- wierzchołek $O$ ma współrzędne $(0, 0)$
- wierzchołki $B$ oraz $D$ są punktami przecięcia wykresu funkcji $f$ z osią – odpowiednio – $Ox$ i $Oy$
- wierzchołek $C$ ma obie współrzędne dodatnie i leży na wykresie funkcji $f$

(zobacz rysunek).

## Zadanie 13.1. (0–2)

13.1.
0–1–2

**Wykaż, że pole $P$ czworokąta $OBCD$ w zależności od pierwszej współrzędnej $x$ punktu $C$ jest określone wzorem**

$$\boldsymbol{P(x) = \frac{21}{4} \cdot \frac{x^2 - 56}{x - 8}}$$

Więcej arkuszy znajdziesz na stronie: arkusze.pl

Więcej arkuszy znajdziesz na stronie: arkusze.pl

## Zadanie 13.2. (0–4)

Pole $P$ czworokąta $OBCD$ w zależności od pierwszej współrzędnej $x$ punktu $C$ jest określone wzorem

$$P(x) = \frac{21}{4} \cdot \frac{x^2 - 56}{x - 8}$$

dla $x \in (0, 7)$.

**Oblicz współrzędne wierzchołka $C$, dla których pole czworokąta $OBCD$ jest największe. Zapisz obliczenia.**

13.2.
0–1–2–3–4

Więcej arkuszy znajdziesz na stronie: arkusze.pl

Więcej arkuszy znajdziesz na stronie: arkusze.pl

## **BRUDNOPIS** (nie podlega ocenie)

Więcej arkuszy znajdziesz na stronie: arkusze.pl

Więcej arkuszy znajdziesz na stronie: arkusze.pl

Więcej arkuszy znajdziesz na stronie: arkusze.pl

# MATEMATYKA

## Poziom rozszerzony

*Formuła 2023*


# MATEMATYKA

## Poziom rozszerzony

*Formuła 2023*

# MATEMATYKA

## Poziom rozszerzony

*Formuła 2023*


Więcej arkuszy znajdziesz na stronie: arkusze.pl