Arkusz zawiera informacje prawnie chronione do momentu rozpoczęcia egzaminu

Układ graficzny © CKE 2018

CENTRALNA KOMISJA EGZAMINACYJNA

Nazwa kwalifikacji: **Przygotowywanie materiałów graficznych do procesu drukowania**
Oznaczenie kwalifikacji: **A.54**
Wersja arkusza: **X**

A.54-X-19.01
Czas trwania egzaminu: **60 minut**

EGZAMIN POTWIERDZAJĄCY KWALIFIKACJE W ZAWODZIE
Rok 2019
CZĘŚĆ PISEMNA

Instrukcja dla zdającego

1. Sprawdź, czy arkusz egzaminacyjny zawiera 11 stron. Ewentualny brak stron lub inne usterki zgłoś przewodniczącemu zespołu nadzorującego.
2. Do arkusza dołączona jest KARTA ODPOWIEDZI, na której w oznaczonych miejscach:
   – wpisz oznaczenie kwalifikacji,
   – zamaluj kratkę z oznaczeniem wersji arkusza,
   – wpisz swój numer PESEL*,
   – wpisz swoją datę urodzenia,
   – przyklej naklejkę ze swoim numerem PESEL.
3. Arkusz egzaminacyjny zawiera test składający się z 40 zadań.
4. Za każde poprawnie rozwiązane zadanie możesz uzyskać 1 punkt.
5. Aby zdać część pisemną egzaminu musisz uzyskać co najmniej 20 punktów.
6. Czytaj uważnie wszystkie zadania.
7. Rozwiązania zaznaczaj na KARCIE ODPOWIEDZI długopisem lub piórem z czarnym tuszem/atramentem.
8.

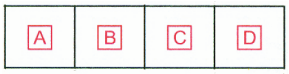

Do każdego zadania podane są cztery możliwe odpowiedzi: A, B, C, D. Odpowiada im następujący układ kratek w KARCIE ODPOWIEDZI:

9. Tylko jedna odpowiedź jest poprawna.
10.

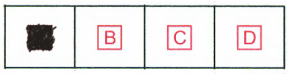

Wybierz właściwą odpowiedź i zamaluj kratkę z odpowiadającą jej literą – np., gdy wybrałeś odpowiedź „A”:

11.

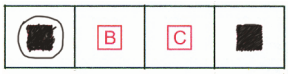

Staraj się wyraźnie zaznaczać odpowiedzi. Jeżeli się pomylisz i błędnie zaznaczysz odpowiedź, otocz ją kółkiem i zaznacz odpowiedź, którą uważasz za poprawną, np.

12. Po rozwiązaniu testu sprawdź, czy zaznaczyłeś wszystkie odpowiedzi na KARCIE ODPOWIEDZI i wprowadziłeś wszystkie dane, o których mowa w punkcie 2 tej instrukcji.

Pamiętaj, że oddajesz przewodniczącemu zespołu nadzorującego tylko KARTĘ ODPOWIEDZI.

Powodzenia!

** w przypadku braku numeru PESEL – seria i numer paszportu lub innego dokumentu potwierdzającego tożsamość*

Więcej arkuszy znajdziesz na stronie: arkusze.pl

Zadanie 1.

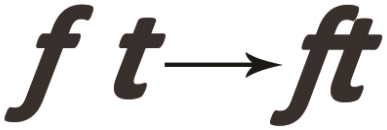

Czcionka, której oczko zawiera tak jak na rysunku połączone litery w postaci wspólnego nowego znaku, to

A. akcent.
B. ligatura.
C. kolofon.
D. abrewiatura.

Zadanie 2.

Wskaż kolejność ułożenia kart tytułowych w czwórce tytułowej.

A. Strona: przedtytułowa, przytytułowa, tytułowa, redakcyjna.
B. Strona: przytytułowa, przedtytułowa, redakcyjna, tytułowa.
C. Strona: redakcyjna, przedtytułowa, tytułowa, przytytułowa.
D. Strona: tytułowa, redakcyjna, przedtytułowa, przytytułowa.

Zadanie 3.

Ilu punktom typograficznym odpowiada jeden kwadrat?

A. 10 punktom.
B. 12 punktom.
C. 24 punktom.
D. 48 punktom.

Zadanie 4.

Określ wymiar brutto plakatu, jeżeli format netto jest równy A2, a spady są równe 3 mm.

A. 297 x 420 mm
B. 423 x 597 mm
C. 426 x 600 mm
D. 600 x 847 mm

Zadanie 5.

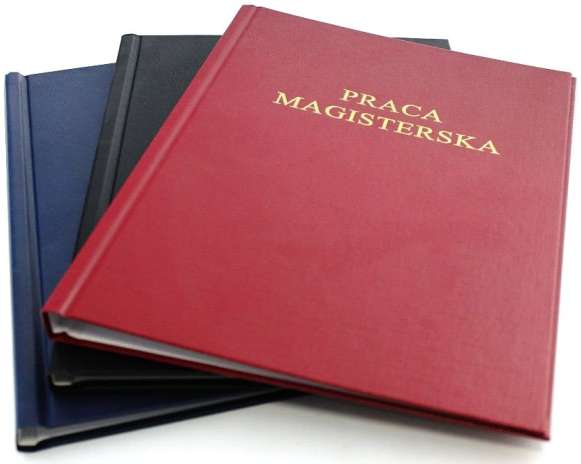

W pokazanych na rysunku oprawach zastosowano okładkę

A. specjalną.
B. zeszytową.
C. przylegającą.
D. zakrywającą.

Więcej arkuszy znajdziesz na stronie: arkusze.pl

Zadanie 6.

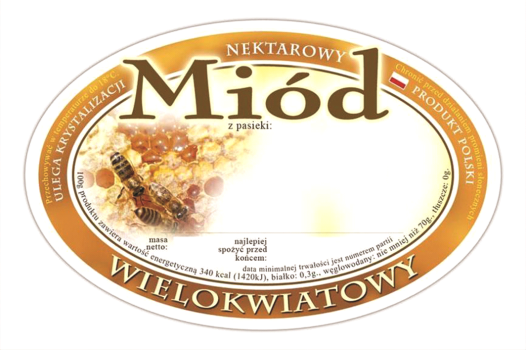

W karcie technologicznej przygotowania etykiety samoprzylepnej pokazanej na rysunku kolorystykę druku określa zapis

A. 2 + 0
B. 2 + 1
C. 4 + 0
D. 4 + 4

Zadanie 7.

Które parametry technologiczne są szczególnie istotne podczas procesów przygotowania okładek do druku?

A. Wymiary okładki po rozłożeniu, kolorystyka.
B. Rodzaj podłoża, technologia drukowania.
C. Parametry maszyny drukującej, liniatura rastra.
D. Rodzaj oprawy, technologia wykonania form drukowych.

Zadanie 8.

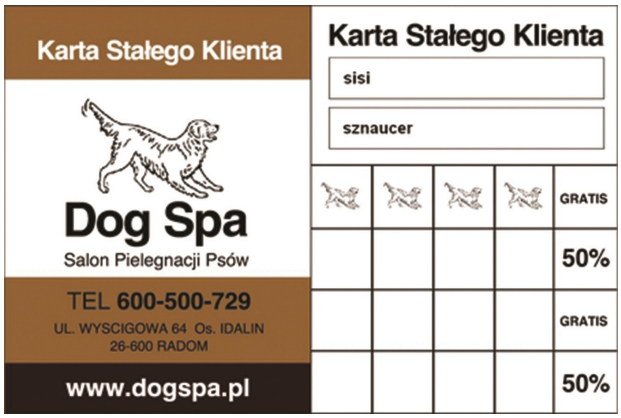

Które podłoże należy zastosować do wydrukowania kart lojalnościowych pokazanych na rysunku?

A. Tektura lita 450 g/m^2
B. Papier offsetowy 60 g/m^2
C. Karton powlekany 280 g/m^2
D. Papier samoprzylepny 120 g/m^2

Zadanie 9.

Klawiaturę komputerową można zadrukować techniką

A. offsetową.
B. typograficzną.
C. fleksograficzną.
D. tampondrukową.

Więcej arkuszy znajdziesz na stronie: arkusze.pl

Zadanie 10.

Podczas przygotowania materiału do druku offsetowego overprint pozwala na

A. wycięcie tekstu z tła.
B. wycięcie czarnych kolorów.
C. uzyskanie białego nadruku na tle.
D. uzyskanie czarnego nadruku na tle.

Zadanie 11.

Do digitalizacji materiałów analogowych należy użyć

A. skanera.
B. naświetlarki.
C. drukarki elektrofotograficznej.
D. analogowego aparatu fotograficznego.

Zadanie 12.

Ile offsetowych form drukowych należy naświetlić, aby zadrukować arkusz w kolorystyce 4 + 4 przy odwracaniu przez margines boczny?

A. 2 formy.
B. 4 formy.
C. 6 form.
D. 8 form.

Zadanie 13.

Ile wynosi masa 2 000 arkuszy kartonu o gramaturze 280 g/m^2 i formacie A0?

A. 140 kg
B. 560 kg
C. 2 800 kg
D. 7 200 kg

Zadanie 14.

Ile arkuszy papieru należy przygotować jako 2 procentowy naddatek technologiczny, przy założeniu, że nakład wynosi 50 000 arkuszy?

A. 100 arkuszy.
B. 200 arkuszy.
C. 1 000 arkuszy.
D. 2 000 arkuszy.

Zadanie 15.

Ile folii należy przygotować do jednostronnego zalaminowania 200 arkuszy papieru formatu 700 x 1 000 mm?

A. 140 m^2
B. 200 m^2
C. 280 m^2
D. 400 m^2

Więcej arkuszy znajdziesz na stronie: arkusze.pl

Zadanie 16.

Ile drutu introligatorskiego potrzeba do wykonania 6 000 broszur zszywanych trzema 20 mm zszywkami?

A. 120 m
B. 240 m
C. 360 m
D. 600 m

Zadanie 17.

Koszt realizacji procesu drukowania nakładu opakowań **nie zależy** od

A. kolorystyki produktu.
B. sposobu wykończenia.
C. technologii drukowania.
D. gramatury podłoża drukowego.

Zadanie 18.

Jak zmieni się koszt jednostkowy wydrukowania katalogów na maszynie rotograwiurowej, jeżeli nakład zostanie zwiększony o 15%?

A. zwiększy się proporcjonalnie do wzrostu nakładu.
B. zwiększy się na skutek konieczności zapłaty nadgodzin pracy drukarza.
C. pozostanie bez zmian z uwagi na stosunkowo małą zmianę wzrostu nakładu.
D. zmniejszy się, z uwagi na wzrost nakładu drukowanego z tych samych form drukowych.

Zadanie 19.

Ile wyniesie koszt kartonu do wykonania 200 zaproszeń formatu A5 przy 20% naddatku technologicznym, jeżeli arkusz kartonu ozdobnego do wykonania zaproszeń formatu A3+ kosztuje 1,50 zł?

A. 15,00 zł
B. 30,00 zł
C. 45,00 zł
D. 90,00 zł

Zadanie 20.

Ile wynosi koszt jednostkowy druku kalendarzyka, jeżeli koszt wydrukowania 300 kalendarzyków listkowych o wymiarach 85 x 55 mm na arkuszach formatu A3+ drukarnia skalkulowała na 120,00 zł?

A. 25 gr
B. 30 gr
C. 40 gr
D. 55 gr

Więcej arkuszy znajdziesz na stronie: arkusze.pl

Zadanie 21.

Określ koszt wykonania offsetowych form drukowych potrzebnych do wydrukowania druków reklamowych w kolorystyce 2 + 0, jeżeli naświetlenie jednej formy kosztuje 80,00 zł.

A. 80,00 zł
B. 160,00 zł
C. 300,00 zł
D. 640,00 zł

Zadanie 22.

Osiowy układ typograficzny pokazano na rysunku

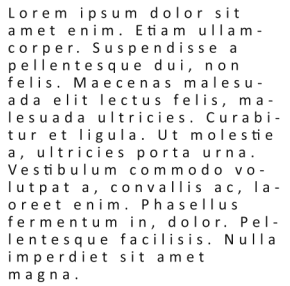

A.

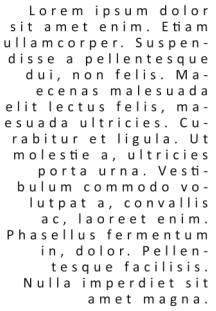

B.

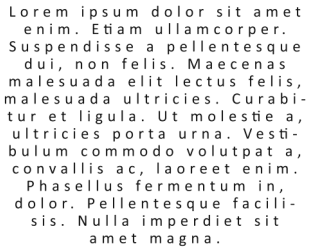

C.

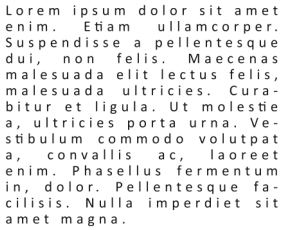

D.

Zadanie 23.

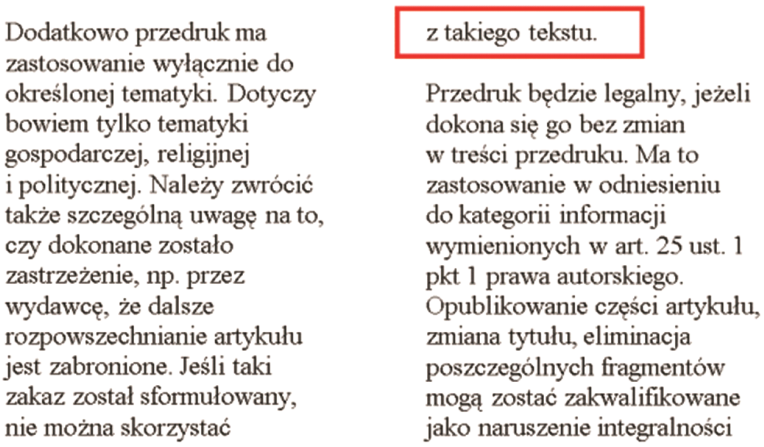

We fragmencie składu tekstu popełniono błąd nazywany

A. szewcem.
B. bękartem.
C. akcentem.
D. kerningiem.

Więcej arkuszy znajdziesz na stronie: arkusze.pl

Zadanie 24.

Głębokość wcięcia akapitowego jest wypadkową wielkości użytej czcionki oraz szerokości składu i wynosi zazwyczaj

A. 0,5 fireta.
B. 1,0 firet.
C. 2,0 firety.
D. 3,0 firety.

Zadanie 25.

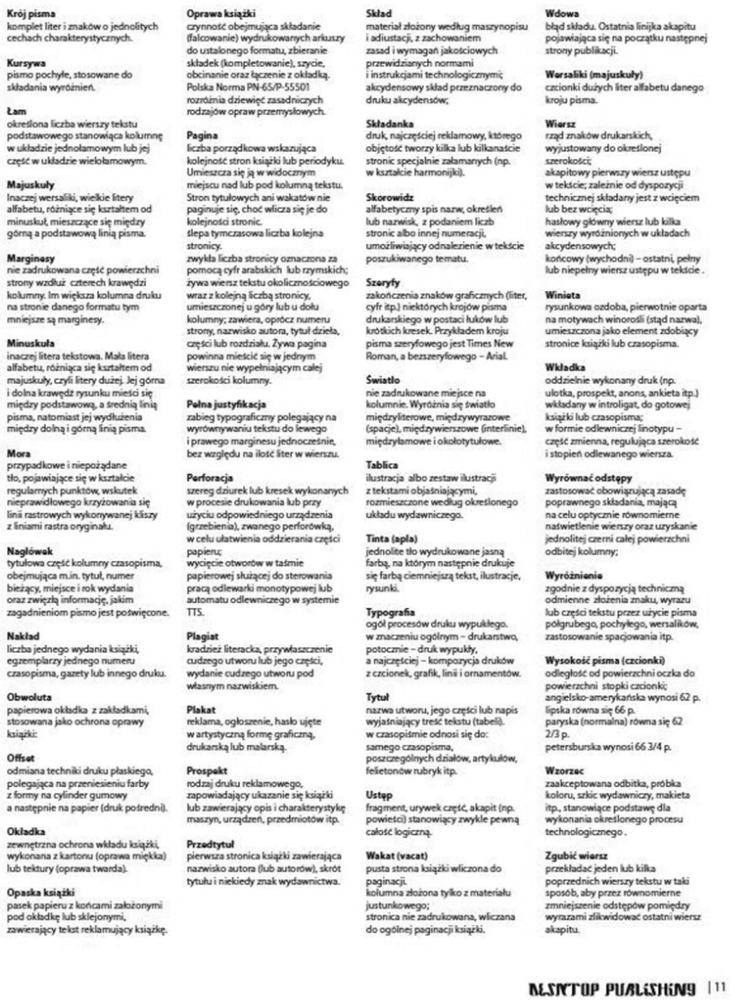

Zgodnie z rysunkiem układ typograficzny ma

A. dwie kolumny, dwa łamy.
B. dwie kolumny, jeden łam.
C. jeden łam, cztery kolumny.
D. jedną kolumnę, cztery łamy.

Krój pisma
komplet liter i znaków o jednolitych cechach charakterystycznych.

Kursywa
pismo pochyłe, stosowane do składania wyróżnień.

Łam
określona liczba wierszy tekstu podstawowego stanowiąca kolumnę w układzie jednołamowym lub jej część w układzie wielołamowym.

Majuskuły
inaczej wersaliki, wielkie litery alfabetu, różniące się kształtem od minuskuł, mieszczące się między górną a podstawową linią pisma.

Marginesy
nie zadrukowana część powierzchni strony wzdłuż czterech krawędzi kolumny. Im większa kolumna druku na stronie danego formatu tym mniejsze są marginesy.

Minuskuła
inaczej litera tekstowa. Mała litera alfabetu, różniąca się kształtem od majuskuły, czyli litery dużej. Jej górna i dolna krawędź rysunku mieści się między podstawową, a średnią linią pisma, natomiast jej wydłużenia między dolną i górną linią pisma.

Mora
przypadkowe i niepożądane tło, pojawiające się w kształcie regularnych punktów, wskutek niegrawidłowego krzyżowania się linii rastrowych wykonywanej kliszy z liniami rastra oryginału.

Nagłówek
tytułowa część kolumny czasopisma, obejmująca min. tytuł, numer bieżący, miejsce i rok wydania oraz zwięzłą informację, jakim zagadnieniom pismo jest poświęcone.

Nakład
liczba jednego wydania książki, egzemplarzy jednego numeru czasopisma, gazety lub innego druku.

Obwoluta
papierowa okładka z zakładkami, stosowana jako ochrona oprawy książki:

Offset
odmiana techniki druku płaskiego, polegająca na przeniesieniu farby z formy na cylinder gumowy a następnie na papier (druk pośredni).

Okładka
zewnętrzna ochrona wkładu książki, wykonana z kartonu (oprawa miękka) lub tektury (oprawa twarda).

Opaska książki
pasek papieru z końcami założonymi pod okładkę lub sklejonymi, zawierający tekst reklamujący książkę.

Oprawa książki
czynność obejmująca składanie (falcowanie) wydrukowanych arkuszy do ustalonego formatu, zbieranie składek (kompletowanie), szycie, obcinanie oraz łączenie z okładką. Polska Norma PN-65/P-55501 rozróżnia dziewięć zasadniczych rodzajów opraw przemysłowych.

Pagina
liczba porządkowa wskazująca kolejność stron książki lub periodyku. Umieszcza się ją w widocznym miejscu nad lub pod kolumną tekstu. Stron tytułowych ani wakatów nie paginuje się, choć wlicza się je do kolejności stronic.
ślepa tymczasowa liczba kolejna stronicy.
zwykła liczba stronicy oznaczona za pomocą cyfr arabskich lub rzymskich;
żywa wiersz tekstu okolicznościowego wraz z kolejną liczbą stronicy, umieszczonej u góry lub u dołu kolumny; zawiera, oprócz numeru strony, nazwisko autora, tytuł dzieła, części lub rozdziału. Żywa pagina powinna mieścić się w jednym wierszu nie wypełniającym całej szerokości kolumny.

Pełna justyfikacja
zabieg typograficzny polegający na wyrównywaniu tekstu do lewego i prawego marginesu jednocześnie, bez względu na ilość liter w wierszu.

Perforacja
szereg dziurek lub kresek wykonanych w procesie drukowania lub przy użyciu odpowiedniego urządzenia (grzebienia), zwanego perforówką, w celu ułatwienia oddzierania części papieru;
wycięcie otworów w taśmie papierowej służącej do sterowania pracą odlewarki monotypowej lub automatu odlewniczego w systemie TTS.

Plagiat
kradzież literacka, przywłaszczenie cudzego utworu lub jego części, wydanie cudzego utworu pod własnym nazwiskiem.

Plakat
reklama, ogłoszenie, hasło ujęte w artystyczną formę graficzną, drukarską lub malarską.

Prospekt
rodzaj druku reklamowego, zapowiadający ukazanie się książki lub zawierający opis i charakterystykę maszyn, urządzeń, przedmiotów itp.

Przedtytuł
pierwsza stronica książki zawierająca nazwisko autora (lub autorów), skrót tytułu i niekiedy znak wydawnictwa.

Skład
materiał złożony według maszynopisu i adiustacji, z zachowaniem zasad i wymagań jakościowych przewidzianych normami i instrukcjami technologicznymi; akcydensowy skład przeznaczony do druku akcydensów;

Składanka
druk, najczęściej reklamowy, którego objętość tworzy kilka lub kilkanaście stronic specjalnie załamanych (np. w kształcie harmonijki).

Skorowidz
alfabetyczny spis nazw, określeń lub nazwisk, z podaniem liczb stronic albo innej numeracji, umożliwiający odnalezienie w tekście poszukiwanego tematu.

Szeryfy
zakończenia znaków graficznych (liter, cyfr itp.) niektórych krojów pisma drukarskiego w postaci łuków lub krótkich kresek. Przykładem kroju pisma szeryfowego jest Times New Roman, a bezszeryfowego – Arial.

Światło
nie zadrukowane miejsce na kolumnie. Wyróżnia się światło międzyliterowe, międzywyrazowe (spacje), międzywierszowe (interlinie), międzyłamowe i okołotytułowe.

Tablica
ilustracja albo zestaw ilustracji z tekstami objaśniającymi, rozmieszczone według określonego układu wydawniczego.

Tinta (apla)
jednolite tło wydrukowane jasną farbą, na którym następnie drukuje się farbą ciemniejszą tekst, ilustracje, rysunki.

Typografia
ogół procesów druku wypukłego. w znaczeniu ogólnym – drukarstwo, potocznie – druk wypukły, a najczęściej – kompozycja druków z czcionek, grafik, linii i ornamentów.

Tytuł
nazwa utworu, jego części lub napis wyjaśniający treść tekstu (tabeli).
w czasopiśmie odnosi się do:
samego czasopisma,
poszczególnych działów, artykułów, felietonów rubryk itp.

Ustęp
fragment, urywek część, akapit (np. powieści) stanowiący zwykle pewną całość logiczną.

Wakat (vacat)
pusta strona książki wliczona do paginacji.
kolumna złożona tylko z materiału justunkowego;
stronica nie zadrukowana, wliczana do ogólnej paginacji książki.

Wdowa
błąd składu. Ostatnia linijka akapitu pojawiająca się na początku następnej strony publikacji.

Wersaliki (majuskuły)
czcionki dużych liter alfabetu danego kroju pisma.

Wiersz
rząd znaków drukarskich, wyjustowany do określonej szerokości;
akapitowy pierwszy wiersz ustępu w tekście; zależnie od dyspozycji technicznej składany jest z wcięciem lub bez wcięcia;
hasłowy główny wiersz lub kilka wierszy wyróżnionych w układach akcydensowych;
końcowy (wychodni) – ostatni, pełny lub niepełny wiersz ustępu w tekście .

Winieta
rysunkowa ozdoba, pierwotnie oparta na motywach winorośli (stąd nazwa), umieszczona jako element zdobiący stronice książki lub czasopisma.

Wkładka
oddzielnie wykonany druk (np. ulotka, prospekt, anons, ankieta itp.) wkładany w introligat, do gotowej książki lub czasopisma;
w formie odlewniczej linotypu – część zmienna, regulująca szerokość i stopień odlewanego wiersza.

Wyrównać odstępy
zastosować obowiązującą zasadę poprawnego składania, mającą na celu optycznie równomierne naświetlenie wierszy oraz uzyskanie jednolitej czerni całej powierzchni odbitej kolumny;

Wyróżnienia
zgodnie z dyspozycją techniczną odmienne złożenia znaku, wyrazu lub części tekstu przez użycie pisma półgrubego, pochyłego, wersalików, zastosowanie spacjowania itp.

Wysokość pisma (czcionki)
odległość od powierzchni oczka do powierzchni stopki czcionki;
angielsko-amerykańska wynosi 62 p.
lipska równa się 66 p.
paryska (normalna) równa się 62 2/3 p.
petersburska wynosi 66 3/4 p.

Wzorzec
zaakceptowana odbitka, próbka koloru, szkic wydawniczy, makieta itp., stanowiące podstawę dla wykonania określonego procesu technologicznego .

Zgubić wiersz
przekładać jeden lub kilka poprzednich wierszy tekstu w taki sposób, aby przez równomierne zmniejszenie odstępów pomiędzy wyrazami zlikwidować ostatni wiersz akapitu.

DESKTOP PUBLISHING | 11

Więcej arkuszy znajdziesz na stronie: arkusze.pl

Zadanie 26.

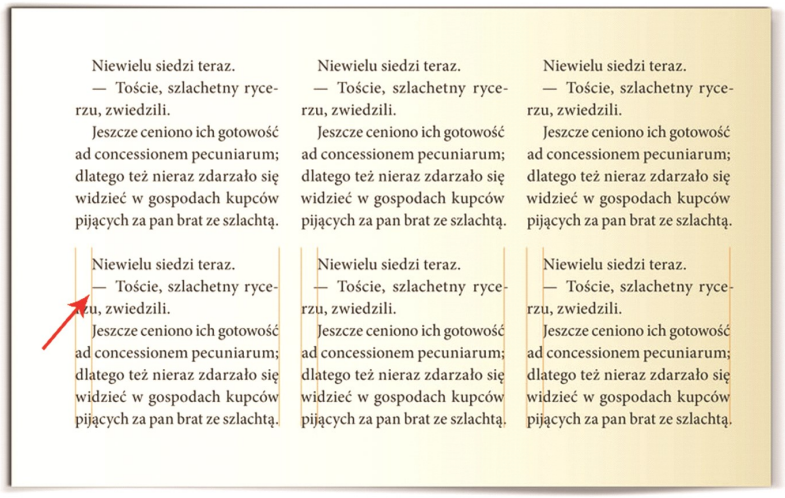

Który znak typograficzny jest oznaczony w składzie tekstu strzałką?

A. Pauza.
B. Dywiz.
C. Spacja.
D. Diagraf.

Zadanie 27.

Oryginały transparentnych folii przetwarza się na materiał cyfrowy za pomocą

A. naświetlarki CtF.
B. kopioramy stykowej.
C. skanera bębnowego.
D. aparatu analogowego.

Zadanie 28.

Wielobarwne zdjęcie powinno podlegać reprodukcji poligraficznej poprzez

A. kopiowanie stykowe.
B. skanowanie refleksyjne.
C. drukowanie natryskowe.
D. skanowanie transmisyjne.

Zadanie 29.

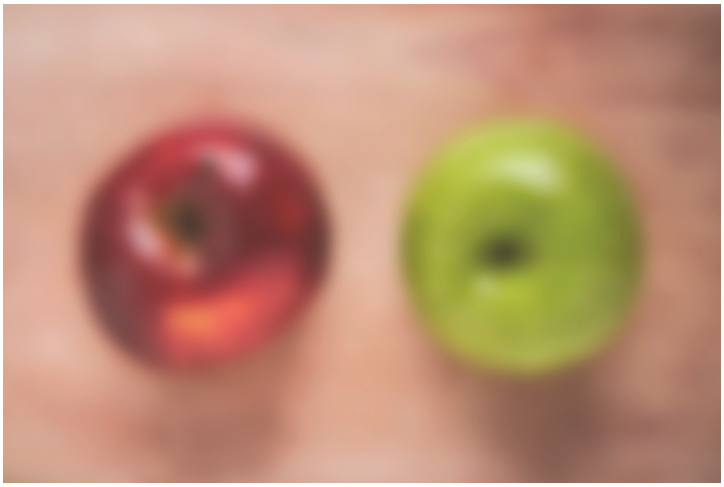

Który rodzaj filtru w Adobe Photoshop umożliwia uzyskanie takiego obrazu jak na rysunku?

A. Stylizacja wiatr.
B. Skraplanie obrazu.
C. Wyostrzanie obrazu.
D. Rozmycie gaussowskie.

Więcej arkuszy znajdziesz na stronie: arkusze.pl

Zadanie 30.

Wektorowy logotyp, który ma pozostać skalowalny bez utraty jakości szczegółów, wymaga zapisania w pliku o formacie

A. AI
B. JPG
C. PSD
D. PHP

Zadanie 31.

W programie Adobe Acrobat narzędzie „podgląd wyjściowy" przed naświetlaniem form drukowych zapewnia ocenę prawidłowości

A. rozdzielczości bitmap.
B. zamiany tekstu na krzywe.
C. wymiarów netto dokumentu.
D. separacji barwnych do druku.

Zadanie 32.

W celu zminimalizowania zjawiska mory standardowo kąty rastra dla kolorów CMYK różnią się o

A. 10°
B. 20°
C. 30°
D. 45°

Zadanie 33.

W kompozytowym pliku PDF dla projektów z wielobarwnym tłem należy uwzględnić spady drukarskie o wielkości

A. 0,5÷1,5 mm
B. 2,0÷5,0 mm
C. 6,0÷7,5 mm
D. 10,0÷12,0 mm

Zadanie 34.

Ile separacji barwnych należy przygotować do wykonania offsetowych form drukowych dla druku o kolorystyce 2+2?

A. 1 separację.
B. 3 separacje.
C. 4 separacje.
D. 8 separacji.

Więcej arkuszy znajdziesz na stronie: arkusze.pl

Zadanie 35.

Prace przeznaczone do drukowania ostatecznie zapisuje się w przestrzeni

A. LAB
B. HKS
C. sRGB
D. CMYK

Zadanie 36.

Typowa liniatura rastra podczas naświetlania form do drukowania offsetowego na papierze powlekanym wynosi

A. 90 lpi
B. 110 lpi
C. 150 lpi
D. 200 lpi

Zadanie 37.

Bezpośrednie przenoszenie obrazu z komputera na płytę offsetową wykonuje się, stosując technologię przygotowania form drukowych oznaczaną symbolem

A. CtP
B. CtF
C. RIP
D. OCR

Zadanie 38.

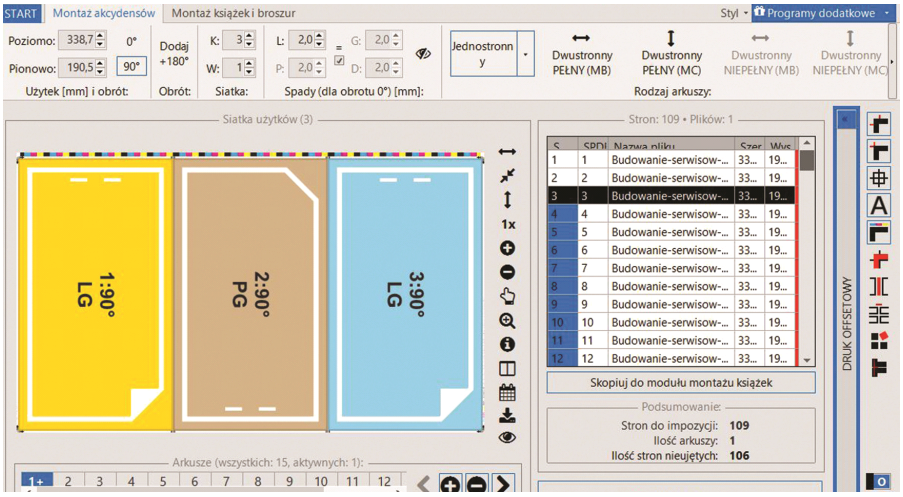

Na schemacie przedstawiono operację

A. łamania publikacji.
B. impozycji użytków.
C. kadrowania obrazów.
D. projektowania layout'u.

Zadanie 39.

Weryfikacja kolorystyczna druków na podstawie oceny odbitki próbnej wykonanej na prooferze cyfrowym wymaga

A. przygotowania plików wektorowych i podbicia kolorów.
B. kalibracji kolorystki z monitorem i markowania kolorów.
C. skalowania pliku i druku na osobnych urządzeniach testu oraz grafiki.
D. wykonania odbitki z pliku przeznaczonego do druku bez skalowania pliku.

Więcej arkuszy znajdziesz na stronie: arkusze.pl

Zadanie 40.

Materiałem wyjściowym do wydrukowania cyfrowej odbitki próbnej jest

A. plik w formacie PDF.
B. plik w formacie DOC.
C. forma drukowa.
D. diapozytyw.

Więcej arkuszy znajdziesz na stronie: arkusze.pl