Arkusz zawiera informacje prawnie chronione do momentu rozpoczęcia egzaminu

Układ graficzny © CKE 2016

CENTRALNA KOMISJA EGZAMINACYJNA

Nazwa kwalifikacji: **Montaż, uruchamianie i utrzymanie sieci transmisyjnych**
Oznaczenie kwalifikacji: **E.10**
Wersja arkusza: **X**

E.10-X-17.06
Czas trwania egzaminu: **60 minut**

EGZAMIN POTWIERDZAJĄCY KWALIFIKACJE W ZAWODZIE
Rok 2017
CZĘŚĆ PISEMNA

Instrukcja dla zdającego

1. Sprawdź, czy arkusz egzaminacyjny zawiera 11 stron. Ewentualny brak stron lub inne usterki zgłoś przewodniczącemu zespołu nadzorującego.
2. Do arkusza dołączona jest KARTA ODPOWIEDZI, na której w oznaczonych miejscach:
   – wpisz oznaczenie kwalifikacji,
   – zamaluj kratkę z oznaczeniem wersji arkusza,
   – wpisz swój numer PESEL*,
   – wpisz swoją datę urodzenia,
   – przyklej naklejkę ze swoim numerem PESEL.
3. Arkusz egzaminacyjny zawiera test składający się z 40 zadań.
4. Za każde poprawnie rozwiązane zadanie możesz uzyskać 1 punkt.
5. Aby zdać część pisemną egzaminu musisz uzyskać co najmniej 20 punktów.
6. Czytaj uważnie wszystkie zadania.
7. Rozwiązania zaznaczaj na KARCIE ODPOWIEDZI długopisem lub piórem z czarnym tuszem/ atramentem.
8.

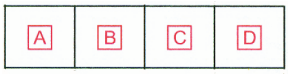

Do każdego zadania podane są cztery możliwe odpowiedzi: A, B, C, D. Odpowiada im następujący układ kratek w KARCIE ODPOWIEDZI:

9. Tylko jedna odpowiedź jest poprawna.
10.

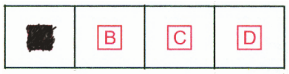

Wybierz właściwą odpowiedź i zamaluj kratkę z odpowiadającą jej literą – np., gdy wybrałeś odpowiedź „A”:

11.

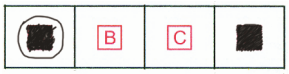

Staraj się wyraźnie zaznaczać odpowiedzi. Jeżeli się pomylisz i błędnie zaznaczysz odpowiedź, otocz ją kółkiem i zaznacz odpowiedź, którą uważasz za poprawną, np.

12. Po rozwiązaniu testu sprawdź, czy zaznaczyłeś wszystkie odpowiedzi na KARCIE ODPOWIEDZI i wprowadziłeś wszystkie dane, o których mowa w punkcie 2 tej instrukcji.

Pamiętaj, że oddajesz przewodniczącemu zespołu nadzorującego tylko KARTĘ ODPOWIEDZI.

Powodzenia!

** w przypadku braku numeru PESEL – seria i numer paszportu lub innego dokumentu potwierdzającego tożsamość*

Więcej arkuszy znajdziesz na stronie: arkusze.pl

Zadanie 1.

Kabel o oznaczeniu ZKS-XXOTKtsFo przeznaczony jest do stosowania w

A. mikrokanalizacji.
B. sieci napowietrznej.
C. kanalizacji kablowej.
D. kanalizacji ściekowej.

Zadanie 2.

Który kabel powinien być użyty do połączenia terminala VOIP z gniazdem naściennym RJ45?

A. Patchcord prosty.
B. Patchcord skrosowany.
C. Patchcord jednomodowy.
D. Patchcord wielomodowy.

Zadanie 3.

W wyniku pomiaru tłumienia sprawnego toru światłowodowego o długości 10 km otrzymano wynik 10 dB. Przy jakiej długości fali zostały wykonane pomiary?

A. 850 nm
B. 1310 nm
C. 1550 nm
D. 1625 nm

Zadanie 4.

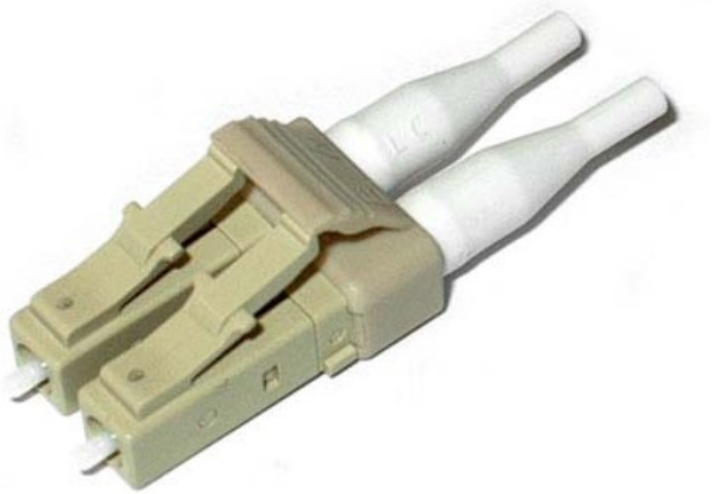

W które złącze powinny być wyposażone urządzenia instalowane w sieci, w której pigtail ma złącze jak na rysunku?

A. FC
B. LC
C. SC
D. ST

Więcej arkuszy znajdziesz na stronie: arkusze.pl

Zadanie 5.

Który z przedstawionych symboli przedstawia przełącznik (switch)?

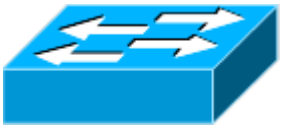

A.

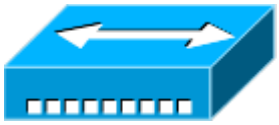

B.

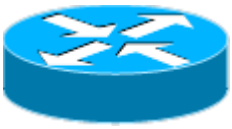

C.

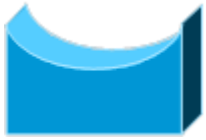

D.

Zadanie 6.

W projekcie została przewidziana możliwość podziału fizycznej sieci IP na sieci wirtualne. Które urządzenia powinny zostać zastosowane do koncentracji ruchu w punktach dystrybucyjnych?

A. Repeatery WiFi.
B. Access Pointy WiFi.
C. Koncentratory aktywne.
D. Przełączniki z obsługą VLAN.

Zadanie 7.

Które medium transmisyjne stosowane jest w sieci transmisyjnej FTTH?

A. Kabel światłowodowy.
B. Kabel miedziany parowy.
C. Kabel miedziany czwórkowy.
D. Kabel miedziany koncentryczny.

Zadanie 8.

Transmisja w pewnym torze transmisyjnym odbywa przy użyciu sygnałów o częstotliwościach w paśmie 2,4 GHz. Jaki to rodzaj transmisji?

A. DVBT
B. Optyczna
C. WiFi 802.11 a
D. WiFi 802.11 b/g

Zadanie 9.

Który z podanych sposobów zwiększenia przepustowości łącza transmisyjnego wykorzystywany jest we współczesnych sieciach optycznych?

A. FDM
B. TDM
C. WDM
D. PDM

Więcej arkuszy znajdziesz na stronie: arkusze.pl

Zadanie 10.

Jakie jest oznaczenie standardu sieci transmisyjnej o przepustowości 1000 Mb/s, zbudowanej w oparciu o medium miedziane?

A. 1000 Base-T
B. 1000 Base-SX
C. 1000 Base-LX
D. 1000 Base-LH

Zadanie 11.

Jakim skrótem oznacza się sieci pracujące w trybie asynchronicznym?

A. STM
B. PDH
C. ATM
D. SONET

Zadanie 12.

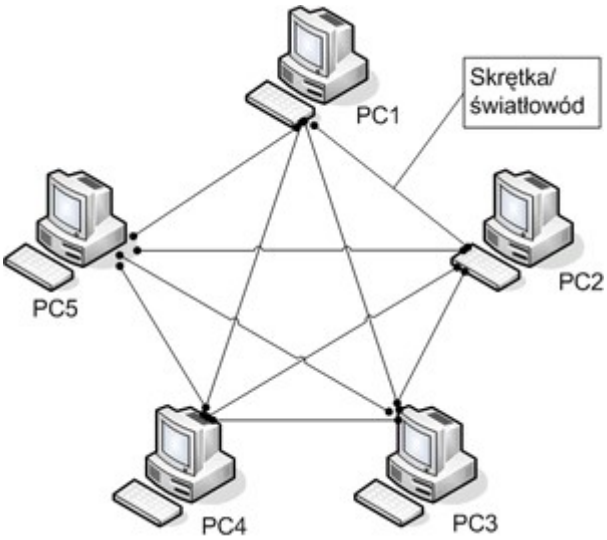

Jaka topologia sieci została przedstawiona na rysunku?

A. Drzewa.
B. Siatki.
C. Gwiazdy.
D. Magistrali.

Zadanie 13.

Których urządzeń powinno się użyć do rozbudowy infrastruktury sieci zbudowanej w standardzie 100 Base-TX zapewniających jednocześnie maksymalną możliwą przepustowość?

A. Wzmacniaczy optycznych.
B. Przełączników optycznych.
C. Przełączników Fast Ethernet.
D. Koncentratorów Gigabit Ethernet.

Zadanie 14.

Które z wymienionych urządzeń sieci telefonii mobilnej zajmuje się monitorowaniem stacji bazowych?

A. BTS
B. BSC
C. MSC
D. OMC

Więcej arkuszy znajdziesz na stronie: arkusze.pl

Zadanie 15.

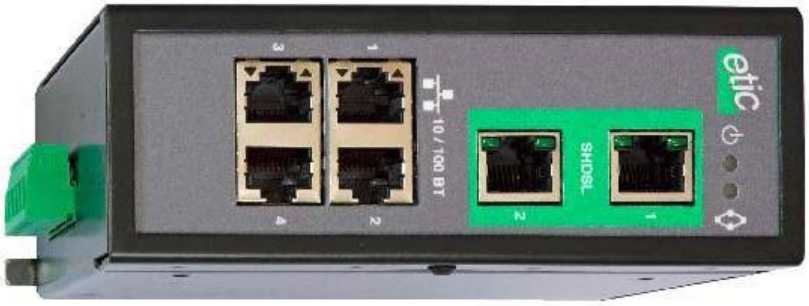

Które urządzenie przedstawiono na rysunku?

A. Ruter SHDSL
B. Modem SHDLS
C. Wzmacniacz SHDSL
D. Ruter z modemem SHDSL

Zadanie 16.

Które z wymienionych urządzeń gwarantuje bezprzerwową pracę urządzeń sieciowych przy krótkotrwałych zanikach napięcia zasilającego?

A. UPS.
B. BTS.
C. Prostownik.
D. Zasilacz sieciowy.

Zadanie 17.

Który nośnik należy wybrać do wykonania trwałej niewymazywalnej kopii zapasowej danych w ilości 4GB?

A. DVD-R
B. DVD-RW
C. CD-R
D. CD-RW

Zadanie 18.

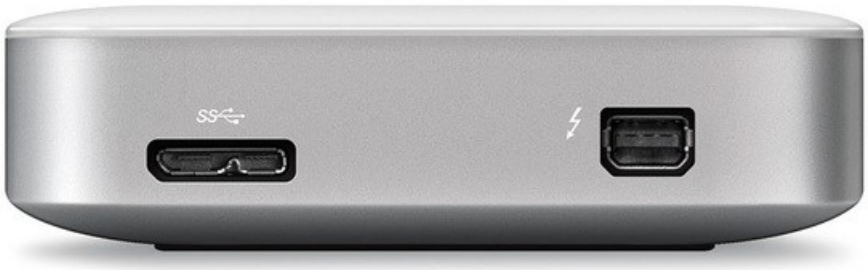

Jakiego typu złącza należy użyć do podłączenia zewnętrznego dysku twardego przedstawionego na rysunku?

A. SATA
B. USB 2.0
C. USB 3.0
D. Micro USB 3.0 B

Zadanie 19.

Którym programem należy posłużyć się aby stworzyć zaszyfrowane archiwum z danymi?

A. WinZIP
B. WinSCP
C. MS Word
D. MS Excel

Więcej arkuszy znajdziesz na stronie: arkusze.pl

Zadanie 20.

Z jaką długością fali musi pracować tester sieci światłowodowej aby wykonać pomiar sieci pracującej w III oknie światłowodowym?

A. 850 nm
B. 1 310 nm
C. 1 550 nm
D. 1 625 nm

Zadanie 21.

Jakie zakres częstotliwości musi posiadać analizator widma sygnału aby zaobserwować sygnały sieci w standardzie 802.11g?

A. 800 ÷ 900 MHz
B. 1 400 ÷ 1 500 MHz
C. 1 800 ÷ 1 900 MHz
D. 2 400 ÷ 2 500 MHz

Zadanie 22.

Jaki zakres częstotliwości wykorzystywany jest w systemie GSM 1800 do transmisji downlink?

A. 1 710 ÷ 1 785 MHz
B. 1 805 ÷ 1 880 MHz
C. 1 850 ÷ 1 910 MHz
D. 1 930 ÷ 1 990 MHz

Zadanie 23.

Jaka jest maksymalna prędkość pobierania danych w technologii HSPA?

A. 5,4 Mbit/s
B. 10,8 Mbit/s
C. 21,6 Mbit/s
D. 43,2 Mbit/s

Zadanie 24.

W której sieci ramka ma postać jak na rysunku?

Preambuła	Pole startu ramki	Adres stacji docelowej	Adres stacji źródłowej	Długość/Typ pola danych	Pole danych podwarstwy LLC i pole rozszerzenia	Ciąg kontrolny CRC
7	1	6	6	2	46 =< n =< 1500	4

A. IP
B. ATM
C. STM
D. FDDI

Więcej arkuszy znajdziesz na stronie: arkusze.pl

Zadanie 25.

W której warstwie modelu ISO/OSI pracuje przełącznik sieciowy?

A. 1 warstwie.
B. 2 warstwie.
C. 3 warstwie.
D. 4 warstwie.

Zadanie 26.

Który z zapisów przedstawia prawidłowy adres MAC karty sieciowej serwera telekomunikacyjnego?

A. 00:A5:GB:76:AC
B. 00:A5:FB:76:AC
C. 00:A5:FB:76:AC:11
D. 00:A5:GB:76:AC:11

Zadanie 27.

Jaki jest adres rozgłoszeniowy w sieci IP o adresie 10.10.0.0/26?

A. 10.10.0.31
B. 10.10.0.63
C. 10.10.0.127
D. 10.10.0.255

Zadanie 28.

Komputer pracujący w sieci ma adres IP w postaci 192.168.101.122/25. Ile hostów może maksymalnie pracować w tej sieci?

A. 126
B. 128
C. 254
D. 256

Zadanie 29.

Który ze sposobów zabezpieczenia sieci WiFi zapewnia największe bezpieczeństwo w zakresie nieuprawnionego dostępu?

A. Szyfrowanie WEP
B. Szyfrowanie WPA2
C. Filtrowanie adresów MAC
D. Wyłączenie rozgłaszania SSID

Zadanie 30.

Które spośród podanych poleceń umożliwia zmianę konfiguracji karty sieciowej?

A. ping
B. netsh
C. route
D. tracert

Więcej arkuszy znajdziesz na stronie: arkusze.pl

Zadanie 31.

Host otrzymał adres IP 192.168.100.43/26. Jaka pula adresów jest dostępna w tej sieci?

A. 192.168.100.1 - 192.168.100.62
B. 192.168.100.1 - 192.168.100.63
C. 192.168.100.1 - 192.168.100.126
D. 192.168.100.1 - 192.168.100.127

Zadanie 32.

Jakiego polecenia należy użyć, aby sprawdzić trasę pakietów w sieci IP?

A. ping
B. tracert
C. nslookup
D. ipconfig

Zadanie 33.

Z jaką ilością hostów komunikował się system operacyjny, w którym wykonano polecenie arp -a?

A. 6
B. 7
C. 8
D. 9

C:\WINDOWS\system32>arp -a

Interface: 10.20.30.100 --- 0x7

Internet Address	Physical Address	Type
10.20.30.1	4c-60-de-79-61-84	dynamic
10.20.30.123	00-11-32-55-66-cd	dynamic
10.20.30.255	ff-ff-ff-ff-ff-ff	static
224.0.0.2	01-00-5e-00-00-02	static
224.0.0.22	01-00-5e-00-00-16	static
224.0.0.251	01-00-5e-00-00-fb	static
224.0.0.252	01-00-5e-00-00-fc	static
239.255.255.250	01-00-5e-7f-ff-fa	static
255.255.255.255	ff-ff-ff-ff-ff-ff	static

Zadanie 34.

Którego urządzenia należy użyć, aby znaleźć miejsce uszkodzenia włókna światłowodowego przy użyciu światła widzialnego?

A. Dowolnego źródła światła.
B. Miernika mocy optycznej.
C. Reflektometru optycznego.
D. Wizualnego lokalizatora uszkodzeń.

Więcej arkuszy znajdziesz na stronie: arkusze.pl

Zadanie 35.

Aby wydłużyć zasięg transmisji w łączu optycznym dodano wzmacniacz EDFA. W którym oknie światłowodowym pracuje to łącze?

A. I oknie.
B. II oknie.
C. III oknie.
D. IV oknie.

Zadanie 36.

Jaki standard sieci WIFI zapewnia największą prędkość przesyłania danych?

A. 802.11a
B. 802.11b
C. 802.11g
D. 802.11n

Zadanie 37.

KABLE PAROWE:				
Parametry elektryczne przy 20°C	Jednostka miary	Średnica znamionowa żył miedzianych		
		0,5 mm	0,6 mm	0,8 mm
Rezystancja pętli żył pary (maks.)	Ω/km	191,8	133,2	73,6
Rezystancja izolacji każdej żyły (min.)	MΩ·km	1500	1500	1500
Pojemność skuteczna par (śr./maks.)	nF/km	50/55	50/55	50/55

Który z wyników pomiaru rezystancji izolacji żył kabla parowego o długości 2km wskazuje, że kabel ten jest sprawny?

A. 200 MΩ
B. 400 MΩ
C. 600 MΩ
D. 800 MΩ

Więcej arkuszy znajdziesz na stronie: arkusze.pl

Zadanie 38.

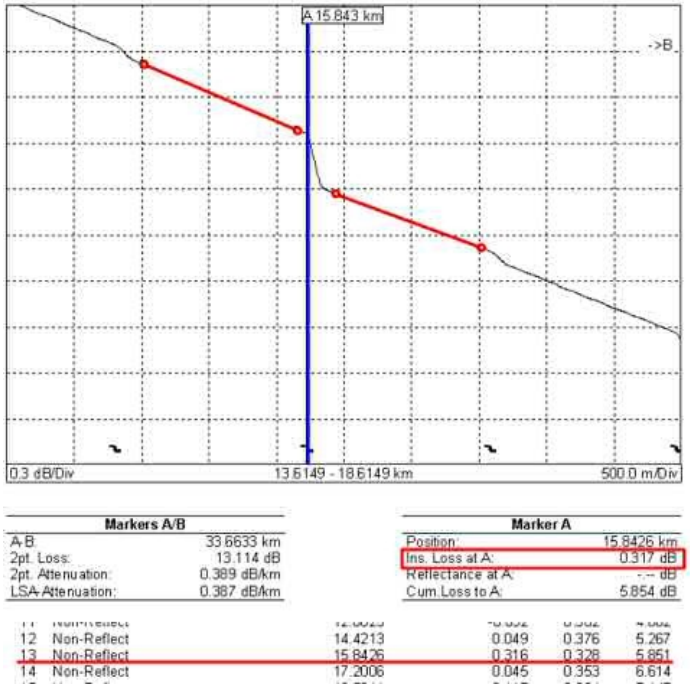

Jakiego typu zdarzenie jest zobrazowane na reflektogramie z reflektometru optycznego?

A. Spaw.
B. Złącze SC.
C. Koniec toru.
D. Początek toru.

Zadanie 39.

Którego urządzenia należy użyć aby podłączyć drukarkę z portem Centronics do sieci IP?

A. Adaptera drukarki USB/Centronics.
B. Adaptera drukarki Centronics/RS232.
C. Serwera wydruku z portem szeregowym.
D. Serwera wydruku z portem równoległym.

Więcej arkuszy znajdziesz na stronie: arkusze.pl

Zadanie 40.

Którego z przedstawionych na rysunkach urządzeń należy użyć, aby do przełącznika sieciowego wyposażonego w gniazda SFP podłączyć kabel optyczny?

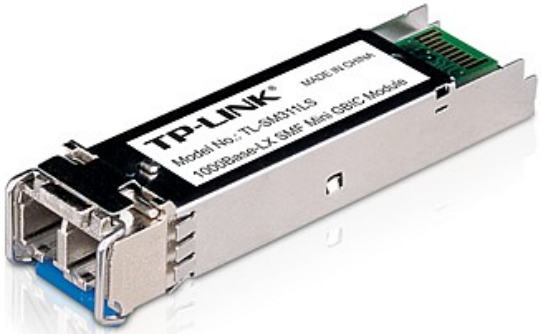

A.

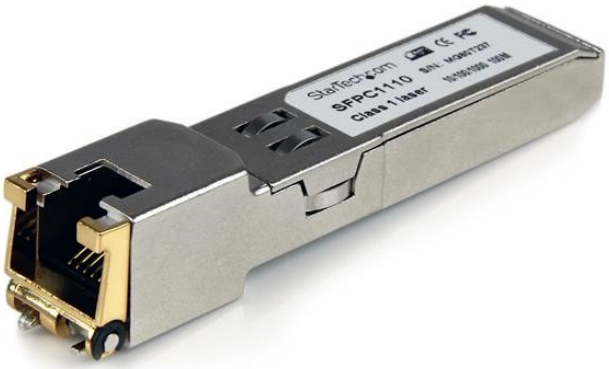

B.

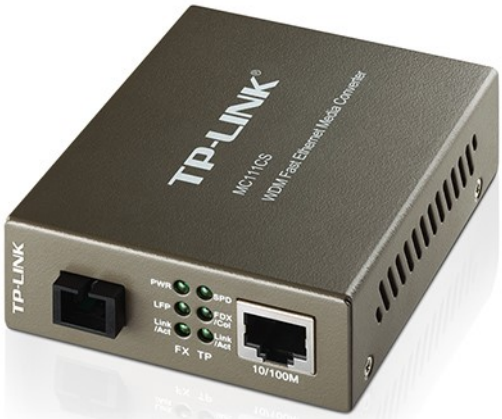

C.

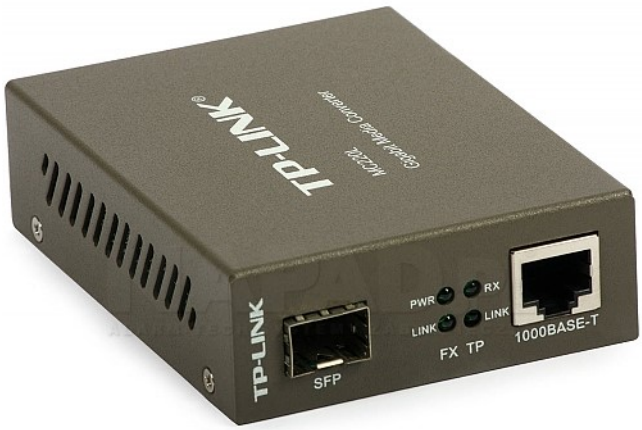

D.

Więcej arkuszy znajdziesz na stronie: arkusze.pl