Arkusz zawiera informacje prawnie chronione do momentu rozpoczęcia egzaminu

Układ graficzny © CKE 2020

CENTRALNA KOMISJA EGZAMINACYJNA

Nazwa kwalifikacji: **Montaż, uruchamianie i utrzymanie sieci transmisyjnych**
Oznaczenie kwalifikacji: **E.10**
Wersja arkusza: **SG**

E.10-SG-23.01
Czas trwania egzaminu: **60 minut**

EGZAMIN POTWIERDZAJĄCY KWALIFIKACJE W ZAWODZIE
Rok 2023
CZĘŚĆ PISEMNA

PODSTAWA PROGRAMOWA 2012

Instrukcja dla zdającego

1. Sprawdź, czy arkusz egzaminacyjny zawiera 11 stron. Ewentualny brak stron lub inne usterki zgłoś przewodniczącemu zespołu nadzorującego.
2. Do arkusza dołączona jest KARTA ODPOWIEDZI, na której w oznaczonych miejscach:
   – wpisz oznaczenie kwalifikacji,
   – zamaluj kratkę z oznaczeniem wersji arkusza,
   – wpisz swój numer PESEL*,
   – wpisz swoją datę urodzenia,
   – przyklej naklejkę ze swoim numerem PESEL.
3. Arkusz egzaminacyjny zawiera test składający się z 40 zadań.
4. Za każde poprawnie rozwiązane zadanie możesz uzyskać 1 punkt.
5. Aby zdać część pisemną egzaminu musisz uzyskać co najmniej 20 punktów.
6. Czytaj uważnie wszystkie zadania.
7. Rozwiązania zaznaczaj na KARCIE ODPOWIEDZI długopisem lub piórem z czarnym tuszem/ atramentem.
8.

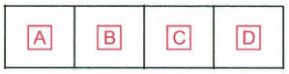

Do każdego zadania podane są cztery możliwe odpowiedzi: A, B, C, D. Odpowiada im następujący układ kratek w KARCIE ODPOWIEDZI:

9. Tylko jedna odpowiedź jest poprawna.
10.

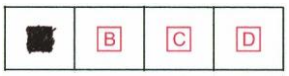

Wybierz właściwą odpowiedź i zamaluj kratkę z odpowiadającą jej literą – np., gdy wybrałeś odpowiedź „A”:

11.

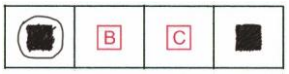

Staraj się wyraźnie zaznaczać odpowiedzi. Jeżeli się pomylisz i błędnie zaznaczysz odpowiedź, otocz ją kółkiem i zaznacz odpowiedź, którą uważasz za poprawną, np.

12. Po rozwiązaniu testu sprawdź, czy zaznaczyłeś wszystkie odpowiedzi na KARCIE ODPOWIEDZI i wprowadziłeś wszystkie dane, o których mowa w punkcie 2 tej instrukcji.

Pamiętaj, że oddajesz przewodniczącemu zespołu nadzorującego tylko KARTĘ ODPOWIEDZI.

Powodzenia!

** w przypadku braku numeru PESEL – seria i numer paszportu lub innego dokumentu potwierdzającego tożsamość*

Więcej arkuszy znajdziesz na stronie: arkusze.pl

Zadanie 1.
Ile par miedzianych wykorzystuje się do dupleksowej transmisji danych w standardzie Ethernet 100Base-TX?

A. 1
B. 2
C. 3
D. 4

Zadanie 2.

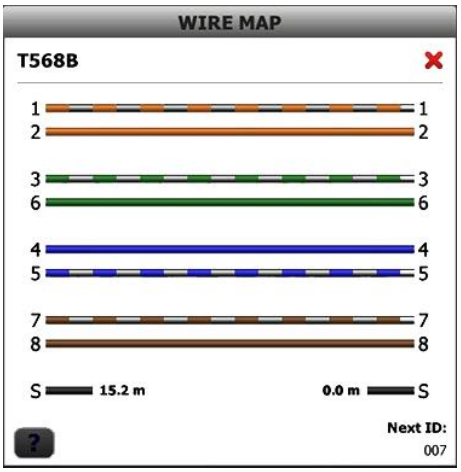

Na postawie przedstawionych na rysunku wyników pomiaru kabla F/UTP testerem okablowania można stwierdzić, że

A. dwie żyły w kablu są zwarte.
B. kabel jest całkowicie sprawny.
C. nie jest zachowana ciągłość ekranu.
D. nie jest zachowana prawidłowa kolejność żył.

Zadanie 3.

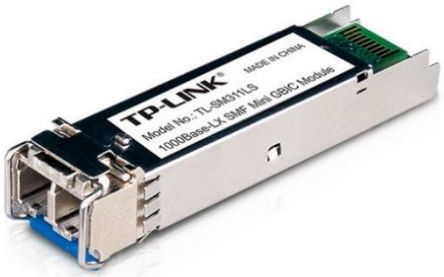

Który typ złączy posiada przedstawiony na rysunku moduł SFP?

A. RJ45
B. RJ8
C. LC
D. FC

Zadanie 4.
W którym standardzie sieciowym dane przesyła się w postaci komórek składających się z 5 bajtów nagłówka i 48 bajtów pola informacyjnego?

A. ATM
B. PDH
C. SDH
D. ISDN

Więcej arkuszy znajdziesz na stronie: arkusze.pl

Zadanie 5.
Którym akronimem określa się pasywną sieć optyczną o prędkości transmisji wynoszącej do 10 Gb/s?

A. GPON
B. 10GPON
C. 10BASE-T
D. 1000BASE-LX

Zadanie 6.
System sieciowy, w którym przesyłanie danych następuje dopiero po ustanowieniu połączenia pomiędzy systemem nadawcy, a systemem odbiorcy będącej do ich wyłącznej dyspozycji nazywa się komutacją

A. ramek.
B. kanałów.
C. komórek.
D. pakietów.

Zadanie 7.
Które urządzenie stosuje się do łączenia sieci komputerowych o różnych adresach IP?

A. Hub.
B. Ruter.
C. Przełącznik.
D. Koncentrator.

Zadanie 8.
Którym akronimem określa się infrastrukturę, w której światłowód łączy węzeł dostawcy usług telekomunikacyjnych z węzłem w budynku wielorodzinnym, skąd sygnały do poszczególnych mieszkań doprowadzane są kablami miedzianymi?

A. FTTB
B. FTTC
C. FTTH
D. FTTN

Więcej arkuszy znajdziesz na stronie: arkusze.pl

Zadanie 9.

Które z urządzeń przedstawionych na ilustracjach należy użyć do pomiarów reflektometrycznych toru miedzianego?

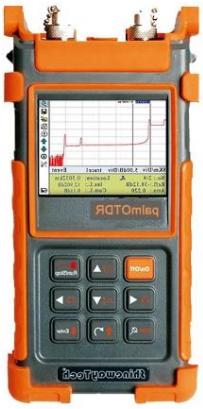

A.

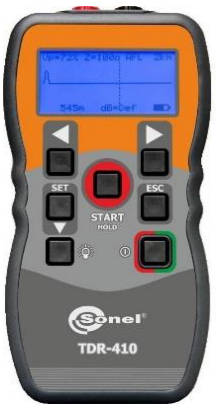

B.

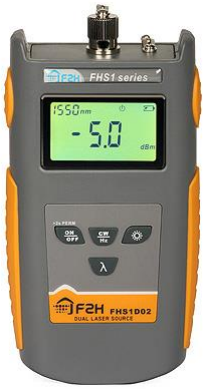

C.

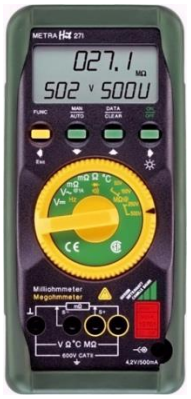

D.

Zadanie 10.

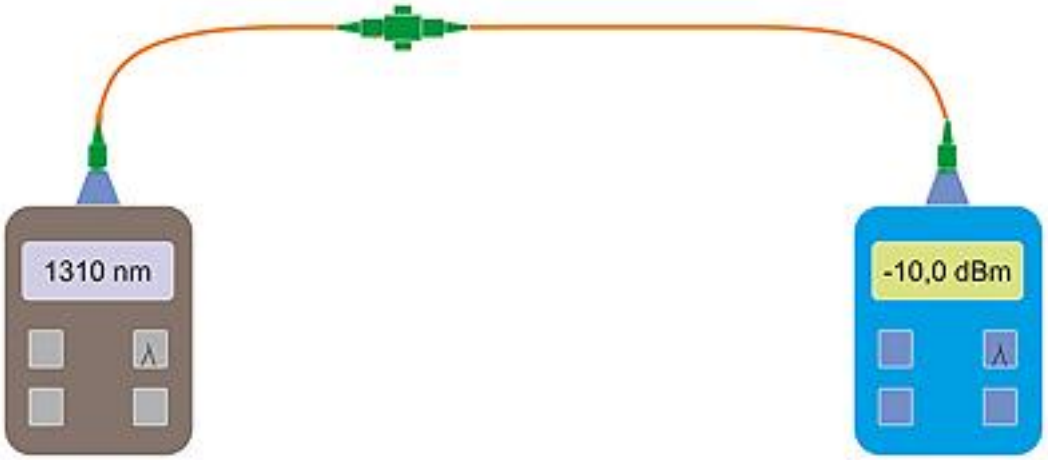

Którą metodę pomiarów toru sieci transmisyjnej przedstawiono na ilustracji?

A. Transmisyjną dla torów optycznych.
B. Transmisyjną dla torów miedzianych.
C. Reflektometryczną dla torów optycznych.
D. Reflektometryczną dla torów miedzianych.

Więcej arkuszy znajdziesz na stronie: arkusze.pl

Zadanie 11.
Którą metodę wykorzystuje się podczas pomiarów tłumienia włókna światłowodowego reflektometrem optycznym?

A. Strat wtrąconych.
B. Zmiennej apertury.
C. Rozpraszania wstecznego.
D. Skanowania bliskiego pola.

Zadanie 12.
Które polecenie należy wprowadzić w interpretatorze poleceń **cmd**, aby sprawdzić w sieci trasy pakietów IP?

A. route
B. netsh
C. netstat
D. systeminfo

Zadanie 13.
Którą funkcję w sieci telefonii mobilnej UMTS pełni blok Node-B?

A. Stacji bazowej.
B. Bramy medialnej.
C. Koncentratora ruchu.
D. Kontrolera sieci radiowej.

Zadanie 14.
W którym standardzie telefonii mobilnej stosowana jest technika zwielokrotniania WCDMA?

A. LTE
B. GSM
C. TACS
D. UMTS

Zadanie 15.
Która warstwa modelu odniesienia OSI zajmuje się doborem najlepszej trasy dla pakietów?

A. Sesji.
B. Sieci.
C. Aplikacji.
D. Transportowa.

Więcej arkuszy znajdziesz na stronie: arkusze.pl

Zadanie 16.
Protokołami, której warstwy modelu odniesienia TCP/IP są TCP i UDP?

A. Aplikacji.
B. Internetu.
C. Transportowej.
D. Dostępu do sieci.

Zadanie 17.
Ile bitów zawiera sprzętowy adres MAC?

A. 16
B. 32
C. 48
D. 64

Zadanie 18.
Który adres ma sieć LAN jeśli pracujący w niej host posiada adres IPv4 176.31.12.137/12?

A. 176.16.0.0
B. 176.31.0.0
C. 176.31.12.0
D. 176.16.255.0

Zadanie 19.
Usługą pozwalającą na zamianę adresów mnemonicznych na adresy IP jest

A. DNS
B. NAT
C. DHCP
D. WWW

Zadanie 20.
Której funkcji należy użyć w ruterze w celu dodania do sieci nowego urządzenia bezprzewodowego?

A. DMZ
B. WPS
C. FTP Server
D. MAC Clone

Więcej arkuszy znajdziesz na stronie: arkusze.pl

Zadanie 21.

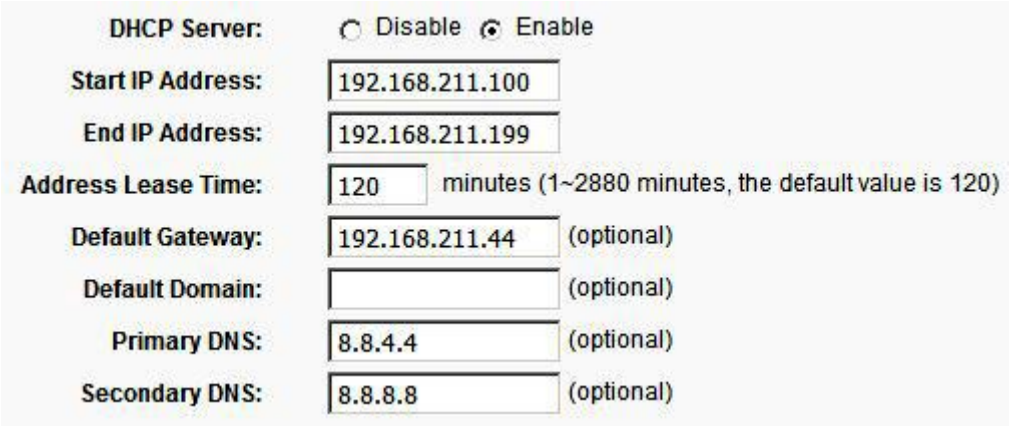

Ile adresów logicznych hostów może zostać przydzielonych automatycznie, jeśli serwer DHCP został skonfigurowany jak na rysunku?

A. 44
B. 99
C. 100
D. 200

Zadanie 22.
Którą funkcję należy włączyć w urządzeniu dostępowym, aby nazwa sieci była dodawana do nagłówków pakietów wysyłanych drogą radiową?

A. AES
B. WDS
C. SSID
D. DHCP

Zadanie 23.
Który z wymienionych adresów IPv4 należy nadać bramce VoIP, aby możliwe było połączenie z ruterem o adresie 192.168.200.1 i masce sieciowej 255.255.255.240?

A. 192.168.200.14
B. 192.168.200.20
C. 192.168.200.24
D. 192.168.200.30

Zadanie 24.
Co określa parametr ACR-F *(ang. Attenuation Crosstalk Ratio Far-end)* wyznaczany podczas pomiarów sieci zbudowanej przy użyciu kabli UTP?

A. Sumę przesłuchów na odległym końcu.
B. Przesłuch z jednej pary na drugą mierzony na odległym końcu.
C. Opóźnienie sygnału przechodzącego z jednego końca kabla na drugi.
D. Różnicę pomiędzy wielkością przesłuchu zdalnego i tłumieniem mierzonej pary.

Więcej arkuszy znajdziesz na stronie: arkusze.pl

Zadanie 25.

Do oceny jakości cyfrowej transmisji radiowej używa się pojęcia pakietowej stopy błędów oznaczanej akronimem

A. BER
B. PER
C. PFD
D. EIRP

Zadanie 26.

WinMTR statistics

Host	%	Sent	Recv	Best	Avrg	Wrst	Last
192.168.211.254	0	319	319	0	1	4	1
No response from host	100	64	0	0	0	0	0
Packet was too big.	100	319	0	0	0	0	0
192.168.233.1	0	319	319	14	16	38	15
Packet was too big.	100	319	0	0	0	0	0
192.168.112.1	0	319	319	15	17	24	16
polskapresse.tpix.pl	0	319	319	25	28	34	29
gw-03.c6509.grtech.pl	0	319	319	24	39	271	26
polskatimes.pl	0	319	319	25	27	34	29

W tabeli przedstawiono dane statystyczne pomiaru opóźnień pakietów o tej samej długości w sieci IP pomiędzy hostem o adresie 192.168.211.254, a hostem **polskatimes.pl**
Który host na drodze pakietów wnosi największe średnie opóźnienie transmisji?

A. 192.168.233.1
B. 192.168.112.1
C. polskapresse.tpix.pl
D. gw-03.c6509.grtech.pl

Zadanie 27.

```
Pinging 85.128.199.182 with 64 bytes of data:

 Reply from 85.128.199.182:  bytes=64  time=10  TTL=56  seq=1
 Reply from 85.128.199.182:  bytes=64  time=20  TTL=56  seq=2
 Reply from 85.128.199.182:  bytes=64  time=30  TTL=56  seq=3
 Request timed out.

 Ping statistics for 85.128.199.182
 Packets: Sent = 5, Received = 3, Lost = 2 (40% loss),
 Approximate round trip times in milliseconds:
 Minimum = 10, Maximum = 30, Average = 20
```

Ile utraconych pakietów i jaki jest czas maksymalnego opóźnienia pakietów, który można określić na podstawie wyników pomiarów przedstawionych w tabeli?

A. Utracono jeden pakiet, a maksymalny czas opóźnienia wynosił 56 ms
B. Utracono dwa pakiety, a maksymalny czas opóźnienia wynosił 30 ms
C. Utracono trzy pakiety, a maksymalny czas opóźnienia wynosił 56 ms
D. Utracono cztery pakiety, a maksymalny czas opóźnienia wynosił 30 ms

Więcej arkuszy znajdziesz na stronie: arkusze.pl

Zadanie 28.
W którym kierunku zostaje wysłany alarm AIS (ang. *Alarm Indication Signal*) po wykryciu błędu w warstwie fizycznej sieci ATM?

A. Powiadomienie o błędzie wysyłane do wszystkich węzłów sieci.
B. Powiadomienie o błędzie wysyłane do centrum zarządzania siecią.
C. Powiadomienie o błędzie wysyłane w kierunku terminala źródłowego.
D. Powiadomienie o błędzie wysyłane w kierunku, w którym zmierza sygnał.

Zadanie 29.

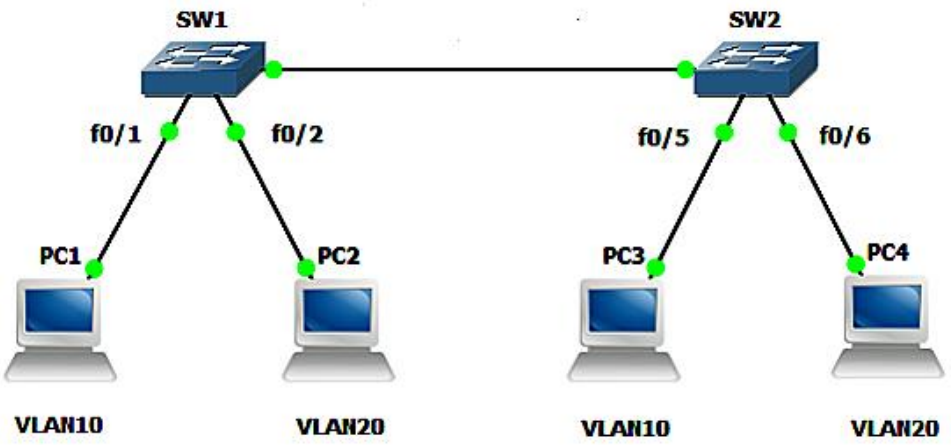

W sieci, której schemat przedstawiono na ilustracji, komputer PC1 łączy się tylko z PC3 oraz komputer PC2 łączy się tylko z PC4. Co może być powodem braku komunikacji z pozostałymi komputerami?

A. Nastąpił konflikt adresów IP.
B. Komputery należą do innych sieci wirtualnych.
C. Źle skonfigurowane są karty sieciowe w PC1 i PC4
D. Uszkodzony jest jeden z przełączników sieciowych.

Zadanie 30.
Który przełącznik w wierszu poleceń **cmd** powinna posiadać komenda **ping,** aby w sposób ciągły wysyłać pakiety testowe?

A. -a
B. -n
C. -r
D. -t

Więcej arkuszy znajdziesz na stronie: arkusze.pl

Zadanie 31.
Którą komendę należy użyć w systemie Windows, aby odczytać adres fizyczny karty sieciowej?

A. ipconfig
B. net view
C. netstat /?
D. ipconfig /all

Zadanie 32.
Luka w zabezpieczeniach systemu utworzona umyślnie w celu późniejszego wykorzystania to

A. wirus.
B. robak.
C. rootkit.
D. backdoor.

Zadanie 33.
Które z wymienionych haseł posiada najwyższy poziom bezpieczeństwa?

A. Zxcvbnm
B. a2G7?w8k
C. Qwertyuiop
D. 1q2w3e4r5t

Zadanie 34.
Którą funkcję powinien posiadać ruter przesyłający wideo rozmowy w celu zapewnienia jakości usług?

A. QoS
B. WPS
C. SSID
D. PPPoE

Zadanie 35.
Który sposób kolejkowania danych należy zastosować w węźle sieciowym, aby zapewnić najmniejszą ilość utraconych pakietów wideo o wysokim priorytecie?

A. PQ
B. WFO
C. FIFO
D. LIFO

Więcej arkuszy znajdziesz na stronie: arkusze.pl

Zadanie 36.
Który moduł systemu GSM służy do jej zdalnego zarządzania elementami sieci?

A. BSC
B. VLR
C. MSC
D. OMS

Zadanie 37.
Które dane pomocne w zarządzania siecią GSM przechowuje się w rejestrze HLR?

A. Naliczone opłaty za wykonane usługi.
B. Stan aktywności terminala użytkownika.
C. Informacje o użytkownikach spoza sieci.
D. Dane o użytkownikach należących do sieci.

Zadanie 38.
Jaka jest bitowa stopa błędów BER łącza cyfrowego, jeśli występuje tylko jedno przekłamanie bitu na milion wysłanych bitów?

A. 10^{-4}
B. 10^{-5}
C. 10^{-6}
D. 10^{-7}

Zadanie 39.

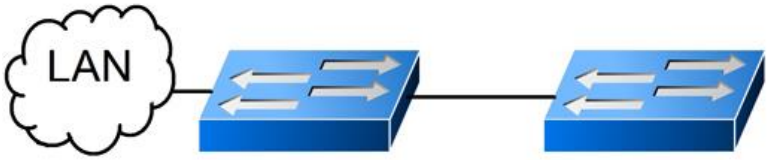

Ile maksymalnie hostów można podłączyć do sieci LAN za pomocą dwóch ośmioportowych przełączników niezarządzalnych podłączonych jak na rysunku?

A. 13
B. 15
C. 16
D. 17

Zadanie 40.
W celu przedłużenia jednomodowego łącza światłowodowego zakończonego wtyczką LC/PC o 2 metry należy użyć

A. wkładki SFP LC/PC.
B. sprzęgacza optycznego.
C. patchcordu LC i adaptera LC/LC.
D. mediakonwertera jednomodowego.

Więcej arkuszy znajdziesz na stronie: arkusze.pl