Arkusz zawiera informacje prawnie chronione do momentu rozpoczęcia egzaminu

Układ graficzny © CKE 2020

CENTRALNA KOMISJA EGZAMINACYJNA

Nazwa kwalifikacji: **Projektowanie i programowanie urządzeń i systemów mechatronicznych**
Oznaczenie kwalifikacji: **E.19**
Wersja arkusza: **SG**

E.19-SG-21.06
Czas trwania egzaminu: **60 minut**

EGZAMIN POTWIERDZAJĄCY KWALIFIKACJE W ZAWODZIE
Rok 2021
CZĘŚĆ PISEMNA

PODSTAWA PROGRAMOWA 2012

Więcej arkuszy znajdziesz na stronie: arkusze.pl

Instrukcja dla zdającego

1. Sprawdź, czy arkusz egzaminacyjny zawiera 19 stron. Ewentualny brak stron lub inne usterki zgłoś przewodniczącemu zespołu nadzorującego.
2. Do arkusza dołączona jest KARTA ODPOWIEDZI, na której w oznaczonych miejscach:
   – wpisz oznaczenie kwalifikacji,
   – zamaluj kratkę z oznaczeniem wersji arkusza,
   – wpisz swój numer PESEL*,
   – wpisz swoją datę urodzenia,
   – przyklej naklejkę ze swoim numerem PESEL.
3. Arkusz egzaminacyjny zawiera test składający się z 40 zadań.
4. Za każde poprawnie rozwiązane zadanie możesz uzyskać 1 punkt.
5. Aby zdać część pisemną egzaminu musisz uzyskać co najmniej 20 punktów.
6. Czytaj uważnie wszystkie zadania.
7. Rozwiązania zaznaczaj na KARCIE ODPOWIEDZI długopisem lub piórem z czarnym tuszem/ atramentem.
8.

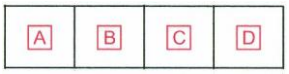

Do każdego zadania podane są cztery możliwe odpowiedzi: A, B, C, D. Odpowiada im następujący układ kratek w KARCIE ODPOWIEDZI:

9. Tylko jedna odpowiedź jest poprawna.
10.

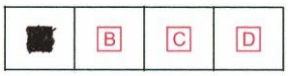

Wybierz właściwą odpowiedź i zamaluj kratkę z odpowiadającą jej literą – np., gdy wybrałeś odpowiedź „A”:

11.

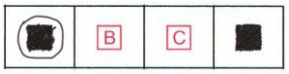

Staraj się wyraźnie zaznaczać odpowiedzi. Jeżeli się pomylisz i błędnie zaznaczysz odpowiedź, otocz ją kółkiem i zaznacz odpowiedź, którą uważasz za poprawną, np.

12. Po rozwiązaniu testu sprawdź, czy zaznaczyłeś wszystkie odpowiedzi na KARCIE ODPOWIEDZI i wprowadziłeś wszystkie dane, o których mowa w punkcie 2 tej instrukcji.

Pamiętaj, że oddajesz przewodniczącemu zespołu nadzorującego tylko KARTĘ ODPOWIEDZI.

Powodzenia!

** w przypadku braku numeru PESEL – seria i numer paszportu lub innego dokumentu potwierdzającego tożsamość*

Zadanie 1.

Do przedstawienia wzajemnego usytuowania części i zespołów projektowanej maszyny służy rysunek

A. rzutowy.
B. częściowy.
C. zespołowy.
D. złożeniowy.

Zadanie 2.

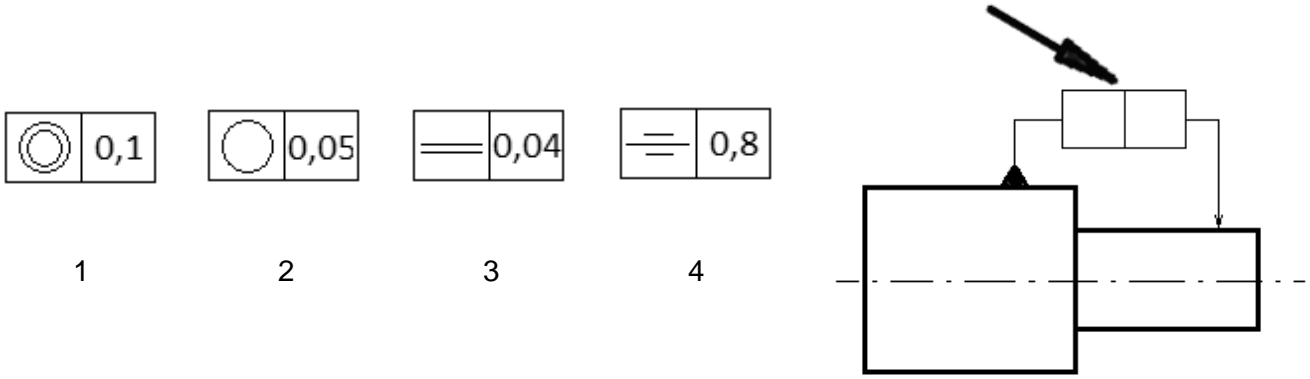

Które oznaczenie należy wstawić we wskazane strzałką puste pola kwadratów, aby dotyczyło ono określenia współosiowości przedstawionych na rysunku powierzchni walcowych?

A. 1
B. 2
C. 3
D. 4

Zadanie 3.

Aby zaznaczyć na rysunku promień łuku należy użyć litery

A. R
B. D
C. Φ
D. X

Więcej arkuszy znajdziesz na stronie: arkusze.pl

Zadanie 4.

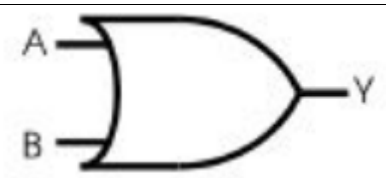	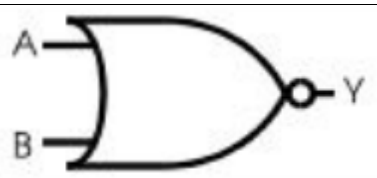
1.	2
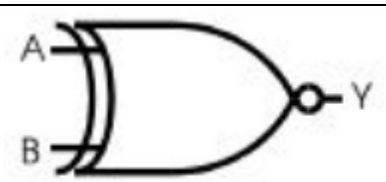	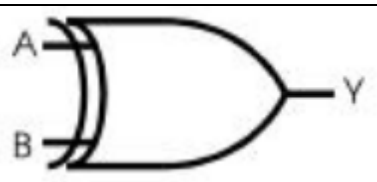
3	4

Którego symbolu graficznego należy użyć, aby przedstawić na schemacie układu cyfrowego bramkę logiczną, której wyjście Y=1 tylko wtedy, gdy A = B?

A. 1
B. 2
C. 3
D. 4

Więcej arkuszy znajdziesz na stronie: arkusze.pl

Zadanie 5.

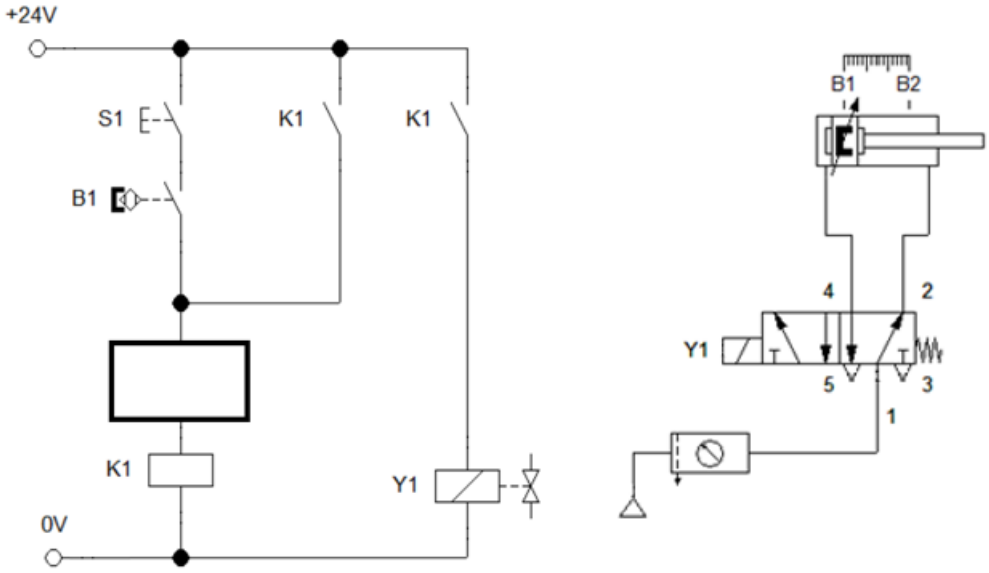

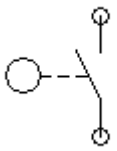	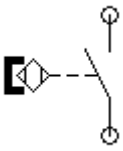	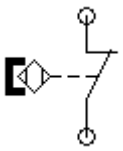	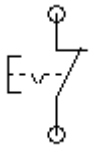
1	2	3	4

Którego symbolu graficznego należy użyć na przedstawionym schemacie, by tłoczysko siłownika zostało wsunięte po osiągnięciu maksymalnego wysunięcia?

A. 1
B. 2
C. 3
D. 4

Zadanie 6.

W jakim stanie należy przedstawiać na schematach układów sterowania zestyki elementów stykowych?

A. Przewodzenia.
B. Wzbudzonym.
C. Nieprzewodzenia.
D. Niewzbudzonym.

Zadanie 7.

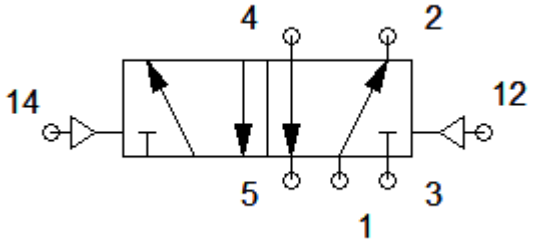

Do których przyłączy zaworu rozdzielającego przedstawionego na rysunku podłączane są sygnały sterujące?

A. 2 i 4
B. 5 i 3
C. 1, 3 i 5
D. 12 i 14

Więcej arkuszy znajdziesz na stronie: arkusze.pl

Zadanie 8.

Którą linią zaznacza się na schematach pneumatycznych wewnętrzne sygnały sterujące?

A. Ciągłą.
B. Kreskową.
C. Punktową.
D. Dwupunktową.

Zadanie 9.

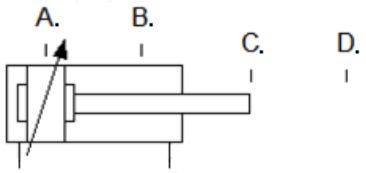

Wskaż miejsce, w którym należy umieścić czujnik indukcyjny, który będzie aktywny, gdy ferromagnetyczne tłoczysko siłownika będzie całkowicie wysunięte.

A. A
B. B
C. C
D. D

Zadanie 10.

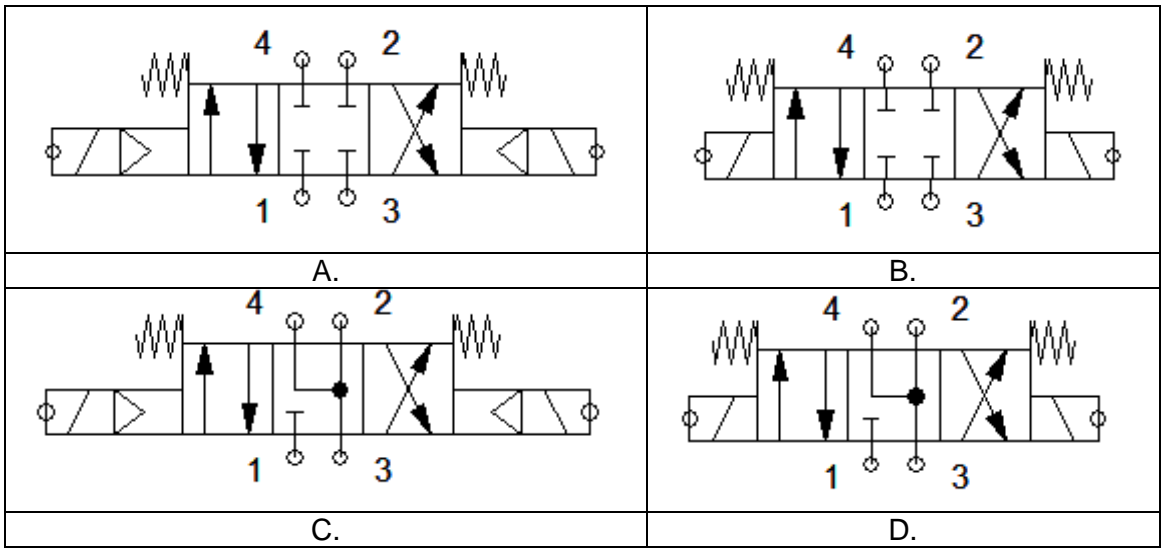

Zawór sterujący kierunkiem przepływu z czterema drogami przepływu i trzema niezależnymi położeniami, sterowany dwustopniowo za pomocą elektromagnesów i wzrostu ciśnienia czynnika roboczego, w położeniu środkowym spływ do zbiornika, położenie środkowe ustalane za pomocą dwóch sprężyn.

Który symbol powinien zostać umieszczony na schemacie, aby przedstawiał zawór opisany w ramce?

Zadanie 11.

Której czynności projektowej **nie można wykonać** w oprogramowaniu typu CAM?

A. Opracowania instrukcji (G-CODE) dla maszyn typu Rapid Prototyping.
B. Symulowania obróbki obiektu w wirtualnym środowisku.
C. Opracowania dokumentacji technologicznej wyrobu.
D. Wygenerowania kodu dla obrabiarki CNC.

Zadanie 12.

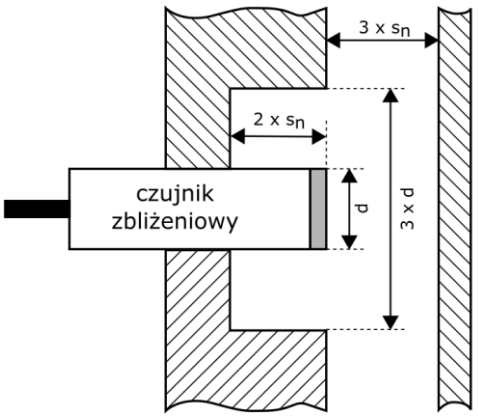

Rysunek przedstawia nieekranowany czujnik indukcyjny zamontowany w otoczeniu metalowych części konstrukcji mechanicznej. W jakiej minimalnej odległości przed czołem czujnika mogą znajdować się metalowe elementy konstrukcyjne, by umożliwić jego prawidłowe działanie?

A. 2 x d
B. 3 x d
C. 2 x S_n
D. 3 x S_n

Więcej arkuszy znajdziesz na stronie: arkusze.pl

Zadanie 13.

Parametry techniczne czujnika	
Ekonomiczny przetwornik ciśnienia - Zakres pomiarowy: 0 ... 1 bar / 0 ... 250 bar - Dokładność: 0,3% - Przyłącze procesowe: G1⁄4” - Sygnał wyjściowy: 4 ... 20 mA - Przyłącze elektryczne: wtyczka kątowa - Temperatura medium: -25 ... 85 °C - Zasilanie: 9 ... 30 V DC	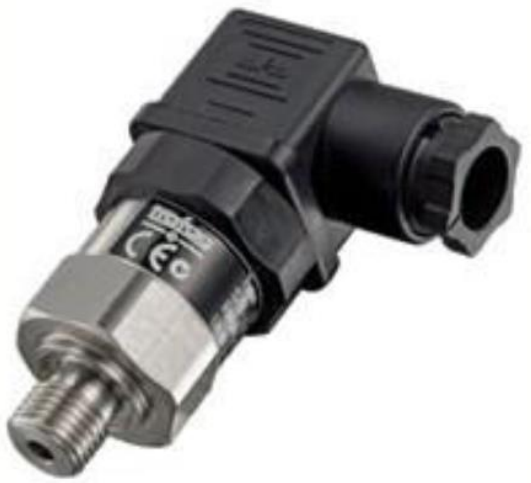

Sterownik PLC sterujący układem mechatronicznym, w którym zastosowano przetwornik ciśnienia o prądowym sygnale wyjściowym 4 … 20 mA, musi być wyposażony w

A. wejście analogowe 0 ÷ 10 VDC.
B. wyjście analogowe 0 ÷ 10 VDC.
C. wejście prądowe 4 ÷ 20 mA.
D. wyjście prądowe 4 ÷ 20 mA.

Więcej arkuszy znajdziesz na stronie: arkusze.pl

Zadanie 14.

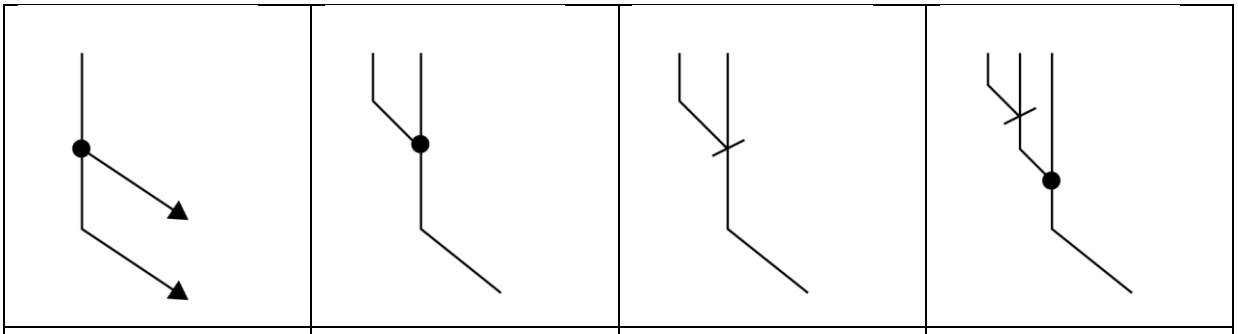

1	2	3.	4

Który z przedstawionych symboli należy zastosować, rysując diagram stanów, aby zaznaczyć sumę sygnałów?

A. 1
B. 2
C. 3
D. 4

Zadanie 15.

Który z wymienionych kwalifikatorów działań, stosowanych w metodzie SFC, opisuje uzależnienia czasowe?

A. D
B. N
C. R
D. S

Zadanie 16.

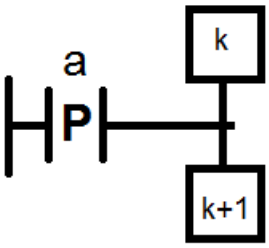

Który warunek zagwarantuje przejście z kroku **k** do kroku **k+1**?

A. Gdy wartość a=0
B. Gdy wartość a=1
C. Gdy a zmieni wartość z 1 na 0
D. Gdy a zmieni wartość z 0 na 1

Zadanie 17.

Zgodnie z zasadą tworzenia programu za pomocą SFC

A. dwa kroki nie mogą być bezpośrednio ze sobą połączone, muszą być rozdzielone tranzycją.
B. dwa kroki powinny być bezpośrednio ze sobą połączone, nie mogą być rozdzielone tranzycją.
C. dwie tranzycje mogą być bezpośrednio ze sobą połączone, nie muszą być rozdzielone krokiem.
D. dwie tranzycje powinny być bezpośrednio ze sobą połączone, nie mogą być rozdzielone krokiem.

Więcej arkuszy znajdziesz na stronie: arkusze.pl

Zadanie 18.

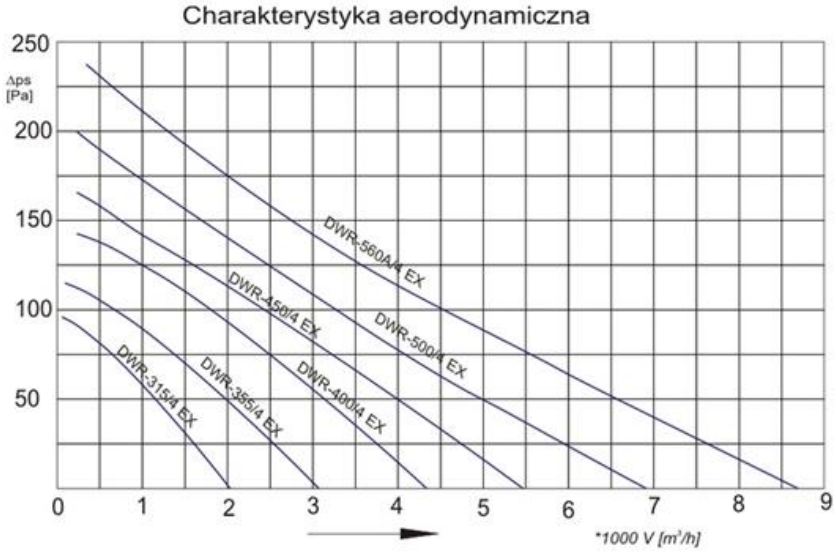

Charakterystyki aerodynamiczne

Na podstawie przedstawionych charakterystyk aerodynamicznych wskaż, który z wymienionych wentylatorów należy zastosować, aby przy przepływie 4000 m^3/h zapewnić sprężanie powyżej 100 Pa.

A. DWR-400/4 EX
B. DWR-450/4 EX
C. DWR-500/4 EX
D. DWR-560A/4 EX

Zadanie 19.

Który z elementów należy zastosować w projektowanym układzie hydraulicznym, w celu uzyskania stałej prędkości wysuwu tłoczyska siłownika przy zmiennym obciążeniu?

A. Zawór redukcyjny.
B. Zawór dławiąco-zwrotny.
C. Zawór zwrotny sterowany.
D. Regulator natężenia przepływu.

Zadanie 20.

Co najmniej ilu bitowy przetwornik A/C należy zastosować w układzie, by dla zakresu pomiarowego 0 mA ÷ 20 mA zapewnić rozdzielczość w zaokrągleniu równą 0,01 mA?

A. 16 bitowy
B. 12 bitowy
C. 11 bitowy
D. 10 bitowy

Zadanie 21.

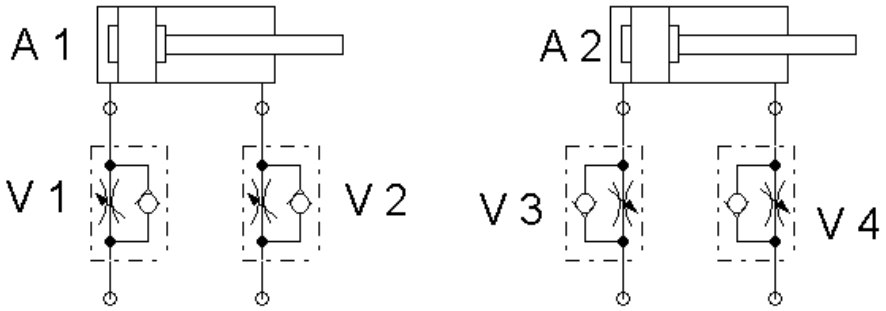

Które połączenie zaworu dławiąco-zwrotnego z siłownikiem należy narysować na schemacie, by projektowany układ zapewniał spowolnienie wysuwu tłoczyska siłownika dwustronnego działania na wylocie?

A. V1
B. V2
C. V3
D. V4

Zadanie 22.

Która z liter adresowych zastosowanych w poniższej instrukcji programowania obrabiarki oznacza szybkość posuwu?

A. F
B. G
C. N
D. Q

CNC N120 G31 X50 Z-30 D-2 F3 Q3

Więcej arkuszy znajdziesz na stronie: arkusze.pl

Zadanie 23.

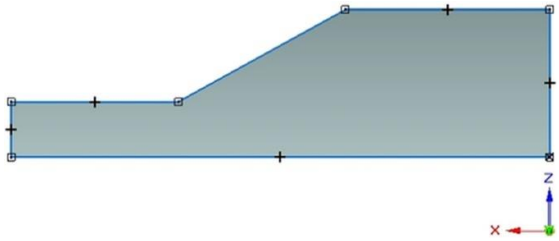

Rysunek 1.

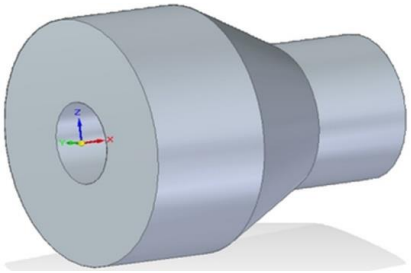

Rysunek 2.

Którą operację należy wykonać w programie CAD, aby ze szkicu przedstawionego na rysunku 1 utworzyć bryłę 3D przedstawioną na rysunku 2?

A. Wyciągnięcie proste.
B. Wyciągnięcie obrotowe.
C. Przeciągnięcie po krzywej.
D. Przeciągnięcie przez przekroje.

Zadanie 24.

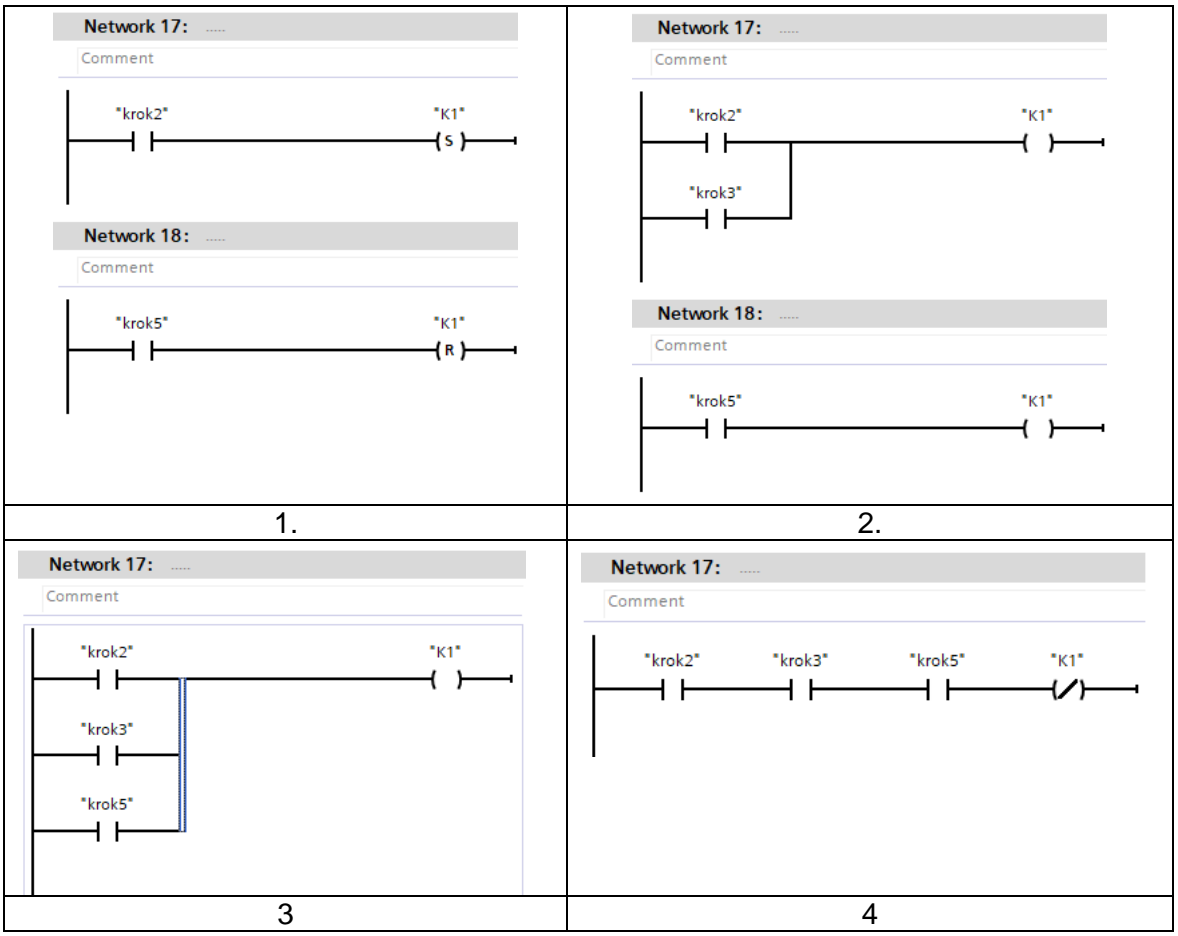

Urządzenie sterowane za pomocą PLC realizuje proces produkcyjny w 5 krokach. Stycznik K1 podłączony do wyjścia Q0.1 sterownika powinien być załączony tylko w krokach 2, 3 i 5. Który fragment programu prawidłowo realizuje sterowanie stycznikiem K1?

A. 1
B. 2
C. 3
D. 4

Więcej arkuszy znajdziesz na stronie: arkusze.pl

Zadanie 25.

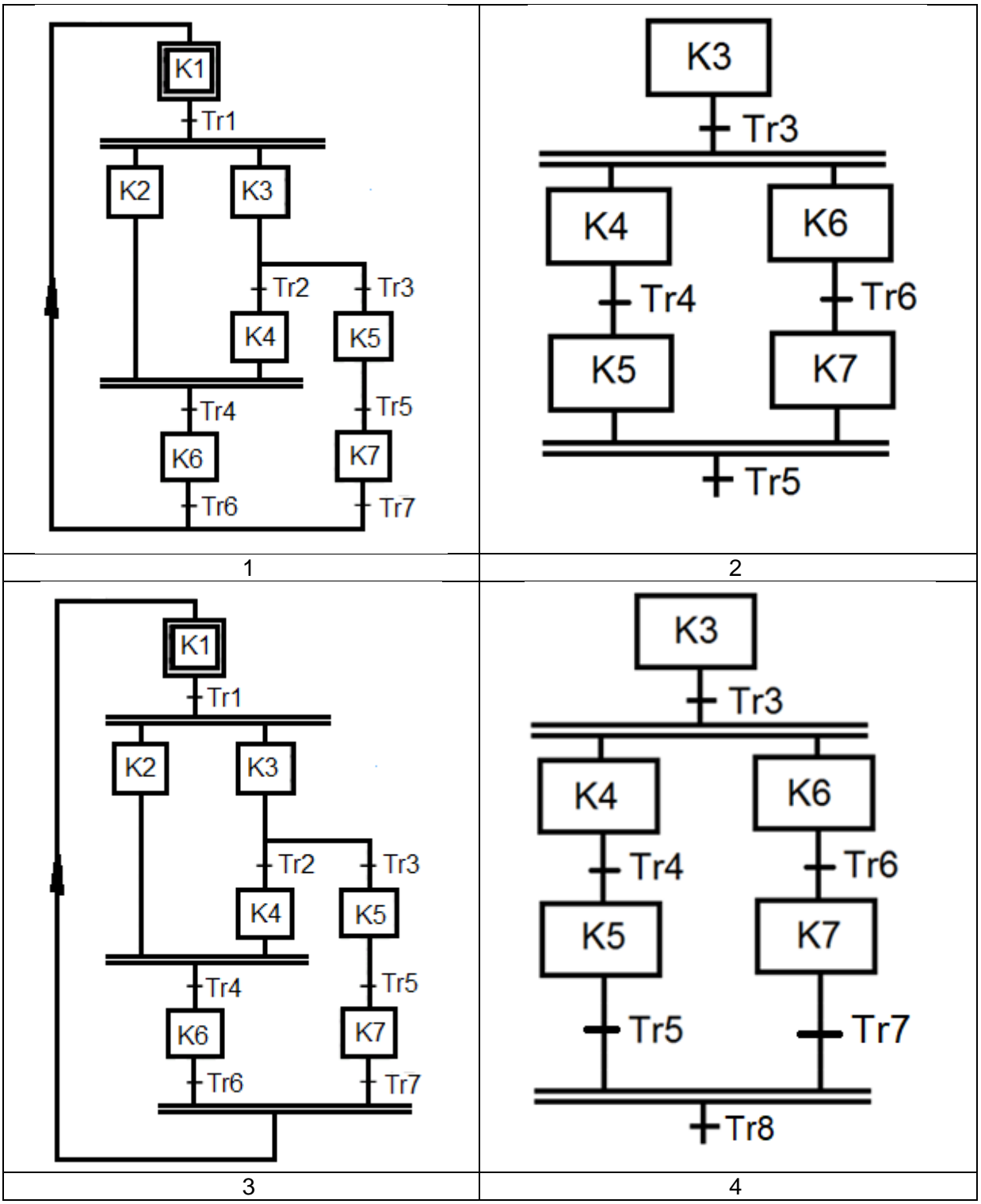

Który z algorytmów zawiera sekwencję współbieżną zapisaną zgodnie z zasadami języka SFC?

A. 1
B. 2
C. 3
D. 4

Więcej arkuszy znajdziesz na stronie: arkusze.pl

Zadanie 26.

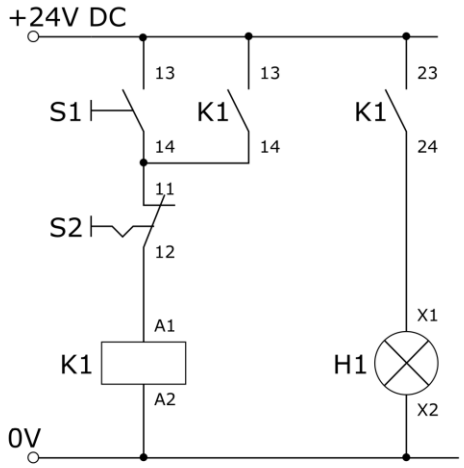

Układ przekaźnikowo-stycznikowy

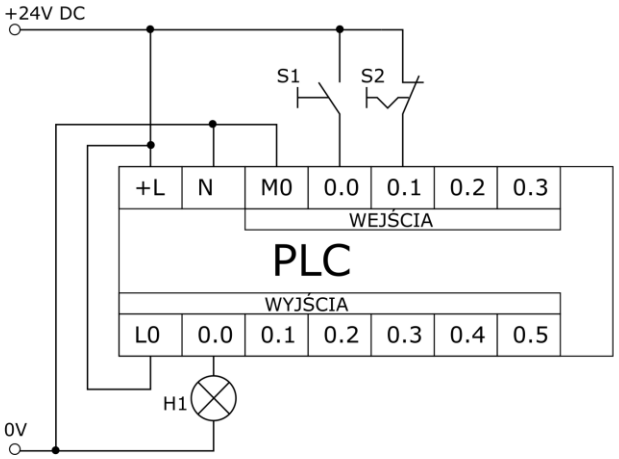

Układ ze sterownikiem PLC

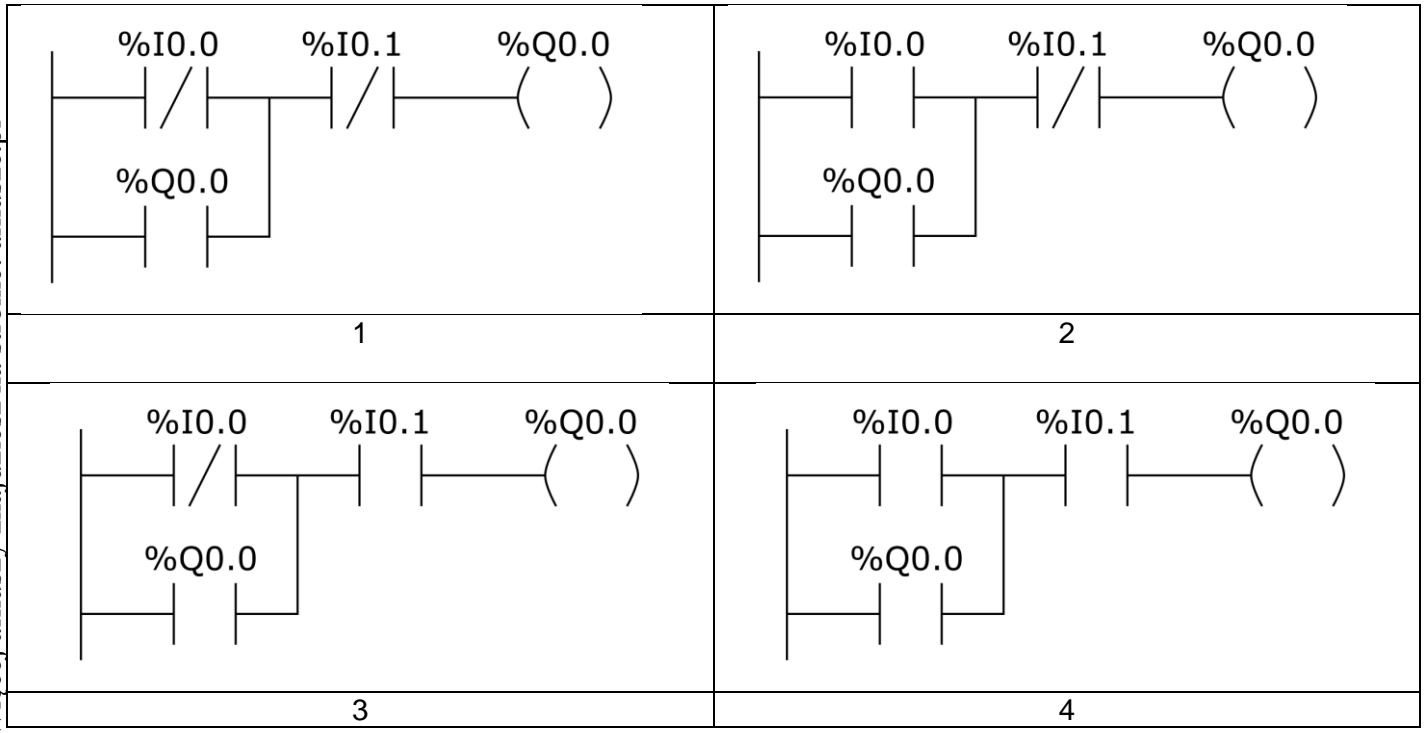

Więcej arkuszy znajdziesz na stronie: arkusze.pl

Na schematach zostały przedstawione układy: przekaźnikowo-stycznikowy oraz zastępujący go układ ze sterownikiem PLC. Który z przedstawionych programów zapisanych w języku LD realizuje działanie układu przekaźnikowo-stykowego?

A. 1
B. 2
C. 3
D. 4

Zadanie 27.

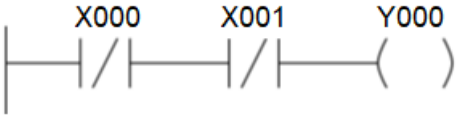

Którą funkcję logiczną realizuje fragment programu napisany w języku drabinkowym?

A. $Y000 = X000 \wedge X001$
B. $Y000 = \overline{X000} \vee \overline{X001}$
C. $Y000 = \overline{X000 \wedge X001}$
D. $Y000 = \overline{X000 \vee X001}$

Zadanie 28.

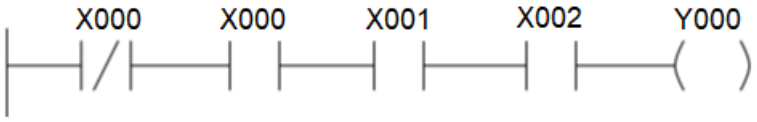

Które zdanie właściwie opisuje stan wyjścia Y000?

A. Stan wyjścia Y000 zależy od wartości iloczynu wejść X000, X001 i X002.
B. Stan wyjścia Y000 zależy od wartości negacji iloczynu wejść X000, X001 i X002.
C. Stan wyjścia Y000 jest równy 0 niezależnie od stanów wejść X000, X001 i X002.
D. Stan wyjścia Y000 jest równy 1 niezależnie od stanów wejść X000, X001 i X002.

Więcej arkuszy znajdziesz na stronie: arkusze.pl

Zadanie 29.

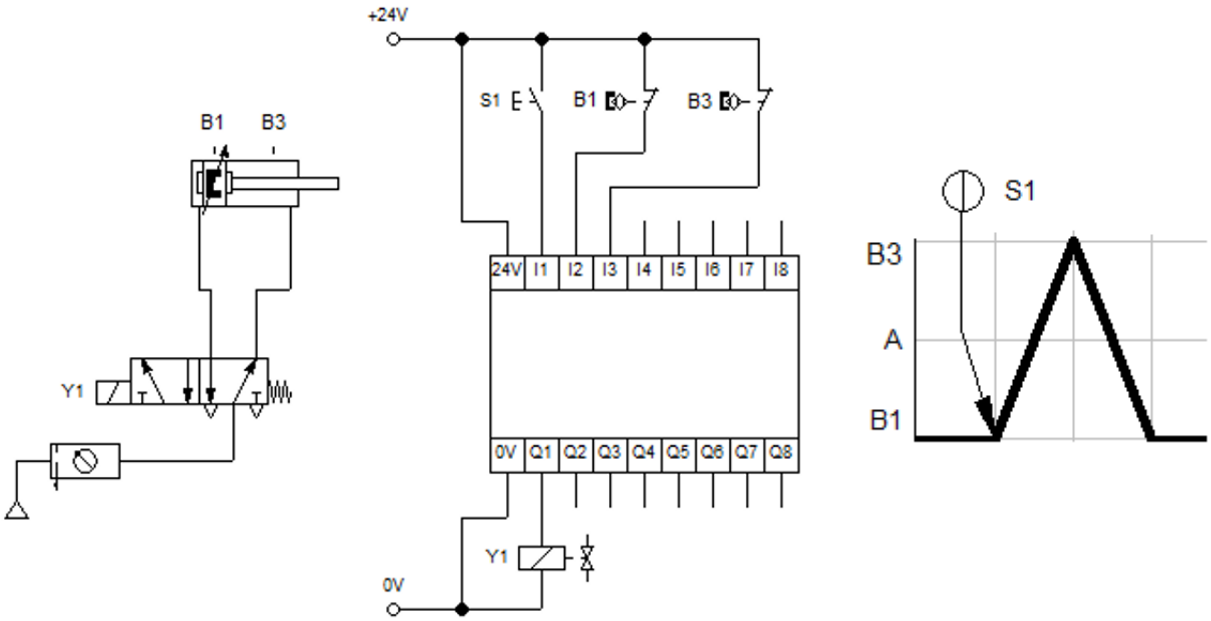

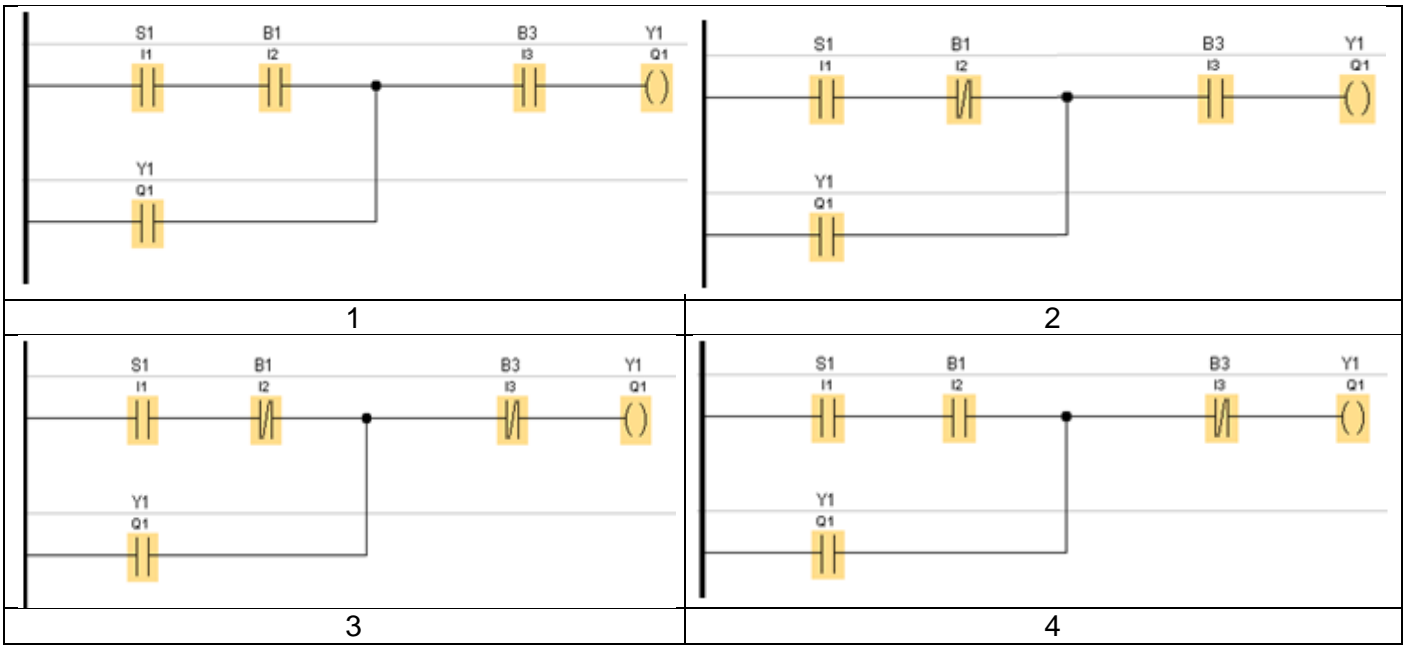

Więcej arkuszy znajdziesz na stronie: arkusze.pl

Który z programów realizuje działanie układu przedstawione w formie diagramu stanów?

A. 1
B. 2
C. 3
D. 4

Zadanie 30.

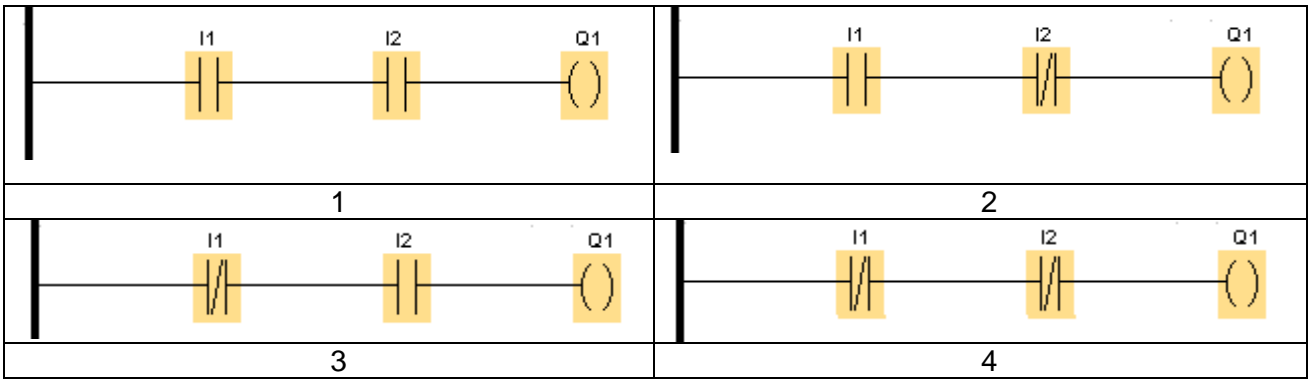

Do wejść I1 i I2 zostały podłączone dwa przyciski NC, a do wyjścia Q1 lampka sygnalizacyjna. Lampka ma świecić, gdy oba z przyciski zostaną naciśnięte.

Który z programów realizuje opisane działanie?

A. 1
B. 2
C. 3
D. 4

Więcej arkuszy znajdziesz na stronie: arkusze.pl

Zadanie 31.

Zgodnie z zasadami rysowania schematów układów pneumatycznych symbolem literowo-cyfrowym zawierającym literę A oznaczane są

A. pompy.
B. siłowniki.
C. elementy sygnałowe.
D. zawory pneumatyczne.

Zadanie 32.

Które z przedstawionych poleceń spowoduje przesłanie programu z pamięci komputera do sterownika PLC?

A. Write
B. Upload
C. Download
D. Erase Memory

Więcej arkuszy znajdziesz na stronie: arkusze.pl

Zadanie 33.

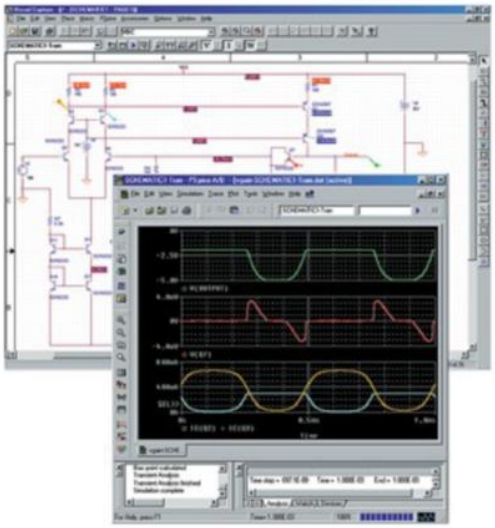

PSpice
Program 1

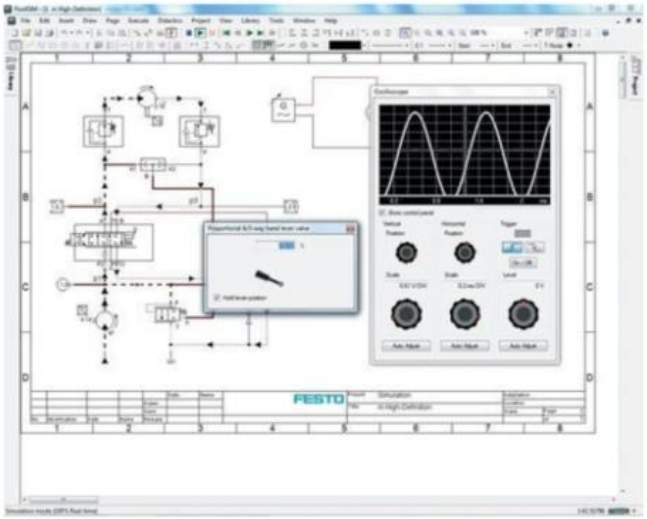

FluidSim
Program 2

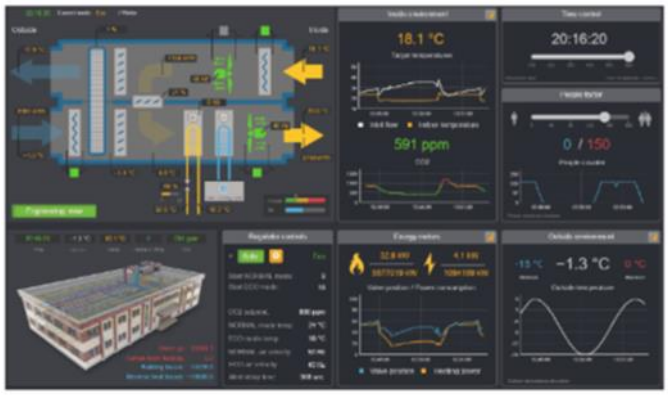

WebHMI
Program 3

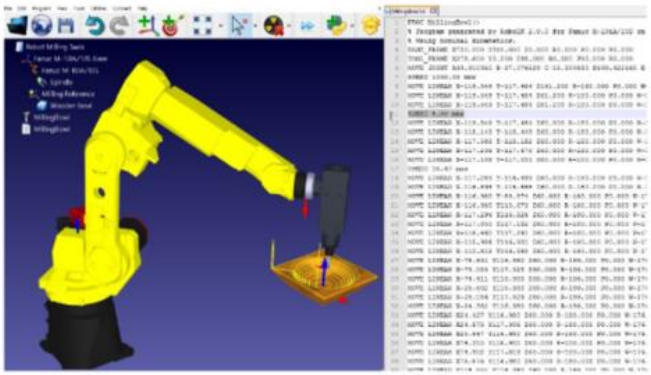

RoboDK
Program 4

Który z wymienionych programów komputerowych umożliwi przeprowadzenie symulacji działania zaprojektowanego multiwibratora?

A. Program 1
B. Program 2
C. Program 3
D. Program 4

Więcej arkuszy znajdziesz na stronie: arkusze.pl

Zadanie 34.

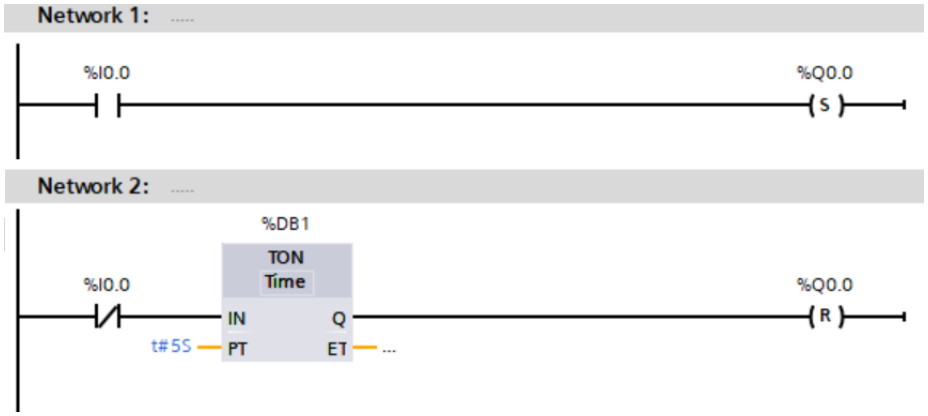

Jaki będzie stan wyjścia Q0.0, gdy na wejściu I0.0 nastąpi zmiana z 0 na 1?

A. Q0.0 będzie równe 1.
B. Q0.0 będzie równe 0.
C. Zostanie załączone po 5s.
D. Zostanie wyłączone po 5s.

Zadanie 35.

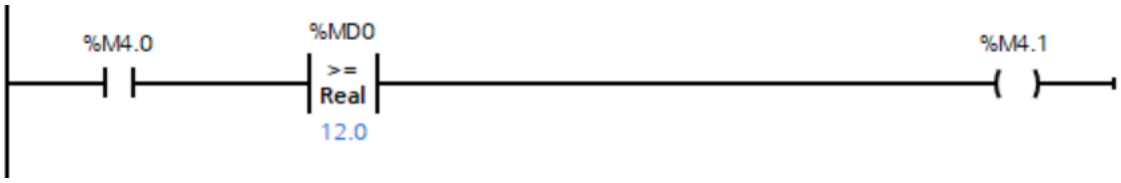

Marker M4.1 będzie równy 1, gdy

A. M4.0=0 i MD0=11.5
B. M4.0=0 i MD0=12.0
C. M4.0=1 i MD0=11.5
D. M4.0=1 i MD0=12.0

Zadanie 36.

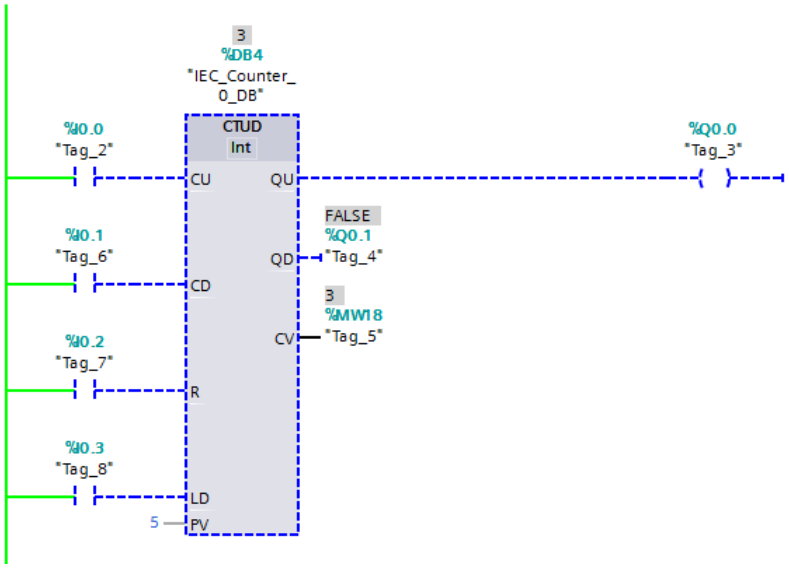

Jaki będzie stan licznika przedstawionego na rysunku, jeśli na wejście R zostanie podany sygnał jedynki logicznej?

A. 0
B. 2
C. 3
D. 5

Więcej arkuszy znajdziesz na stronie: arkusze.pl

Zadanie 37.

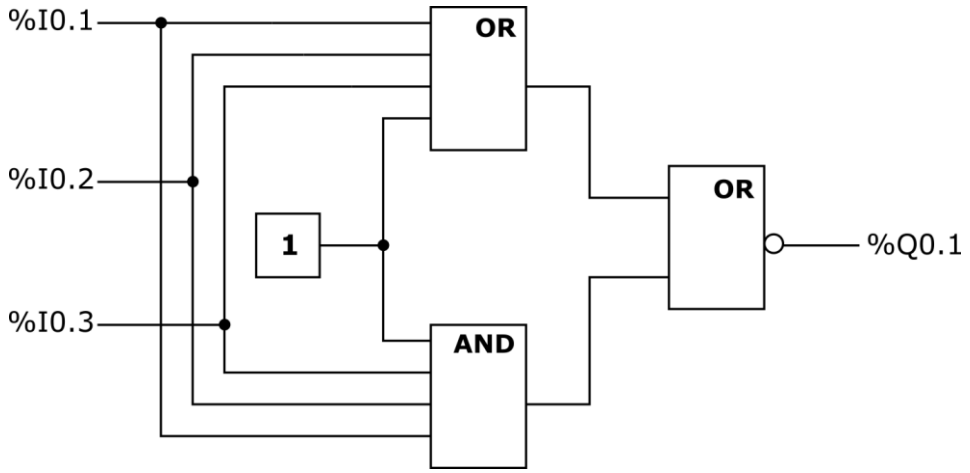

Który z wymienionych opisów stanów wejść %I0.1, %I0.2 i %I0.3 oraz stanu wyjścia %Q0.1 jest prawidłowy dla programu przedstawionego na rysunku?

A. Wyjście %Q0.1=1 dla wejść %I0.1=%I0.2=%I0.3=0
B. Wyjście %Q0.1=0 wyłącznie dla wejść %I0.1=%I0.2=%I0.3=1
C. Wyjście %Q0.1=1 bez względu na stan wejść %I0.1, %I0.2 i %I0.3
D. Wyjście %Q0.1=0 bez względu na stan wejść %I0.1, %I0.2 i %I0.3

Więcej arkuszy znajdziesz na stronie: arkusze.pl

Zadanie 38.

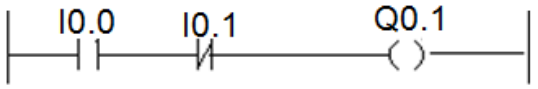

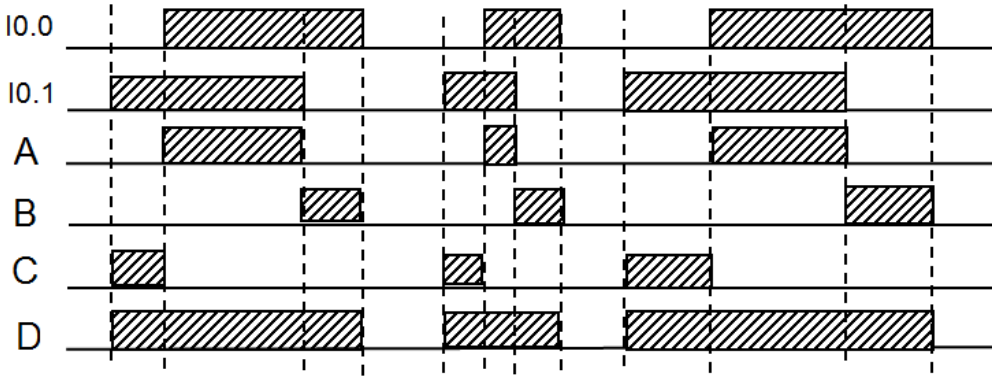

Który z przebiegów czasowych przedstawia stan wyjścia Q0.1 dla stanów wejść przedstawionych poniżej?

A. Przebieg A
B. Przebieg B
C. Przebieg C
D. Przebieg D

Zadanie 39.

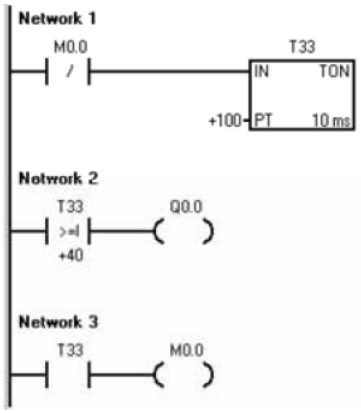

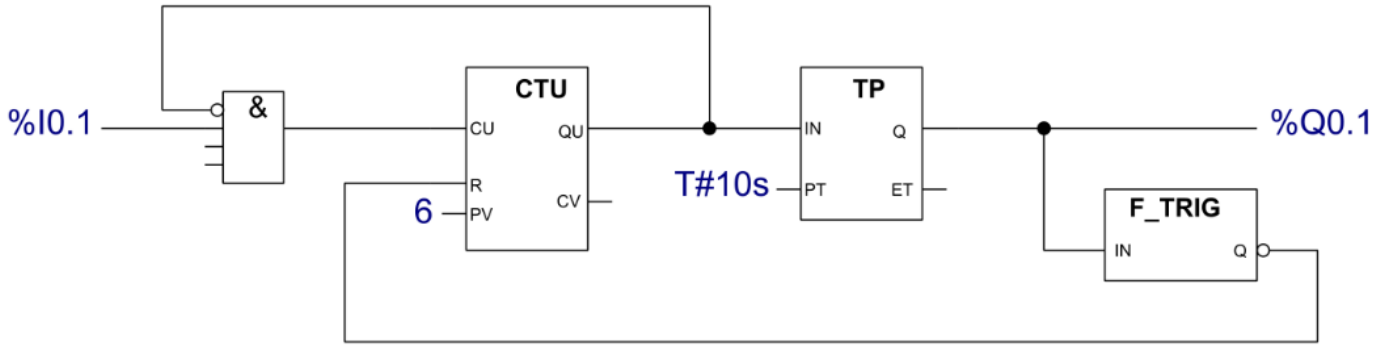

Na rysunku przedstawiono program sterujący linią technologiczną pakowania kawy. W wyniku jego działania do kartonu trafia 6 paczek kawy, po czym rozpoczyna się transport do maszyny zamykającej opakowanie. Wartość którego parametru należy zmienić w programie, aby w kartonie umieszczane były 4 paczki kawy?

A. Kierunek zliczania.
B. Wartość progową włączenia licznika.
C. Wartość progową wyłączenia licznika.
D. Czas transportu do maszyny zamykającej opakowanie.

Zadanie 40.

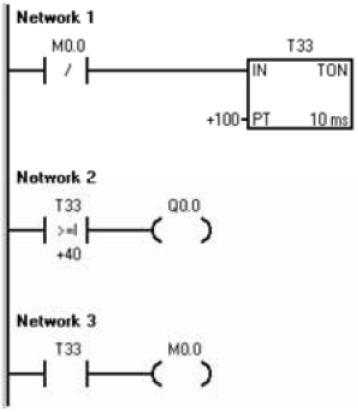

Jakie muszą być nastawy timera TON i komparatora w przedstawionym programie, by uzyskać przebieg prostokątny o częstotliwości 0,5Hz i wypełnieniu 40%?

A. Timer: PT=100, komparator: +40
B. Timer: PT=100, komparator: +60
C. Timer: PT=200, komparator: +40
D. Timer: PT=200, komparator: +60

Więcej arkuszy znajdziesz na stronie: arkusze.pl